تمارين في الرياضيات للسنة الاولى ابتدائي

الاعداد والحساب

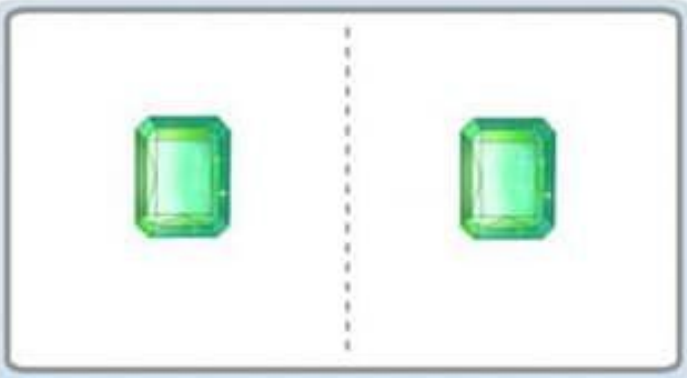

1 + 1 = ☐

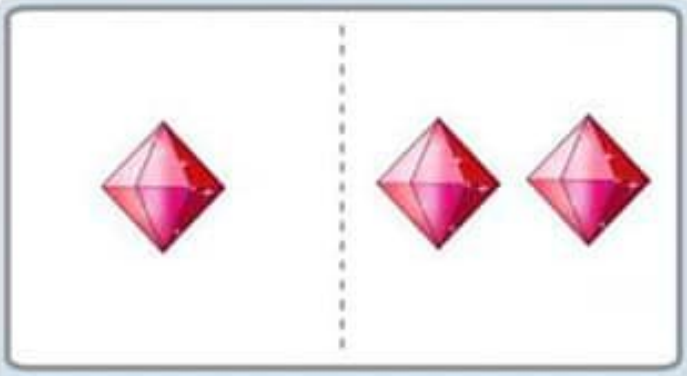

1 + 2 = ☐

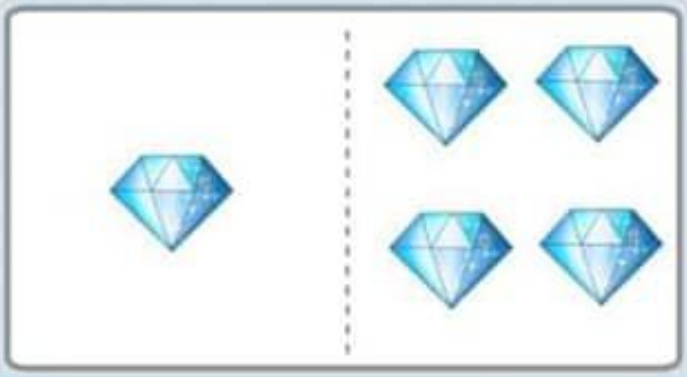

1 + 4 = ☐

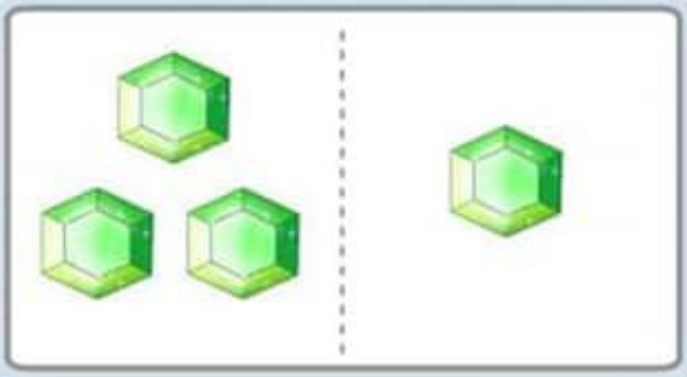

3 + 1 = ☐

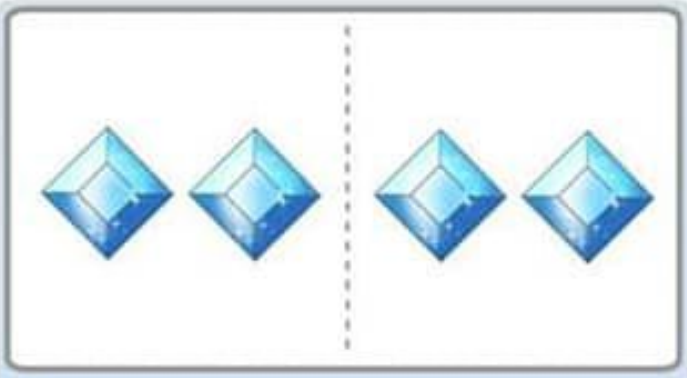

2 + 2 = ☐

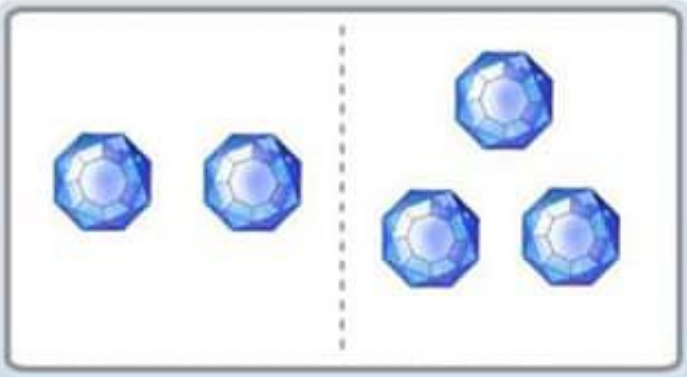

2 + 3 = ☐

تمارين في الرياضيات للسنة الاولى ابتدائي

الاعداد والحساب

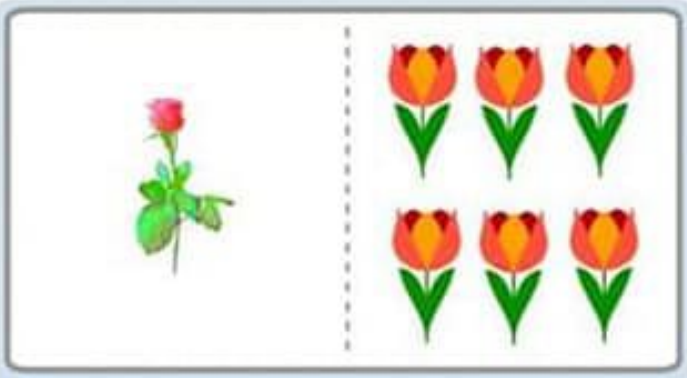

1 + 6 = ☐

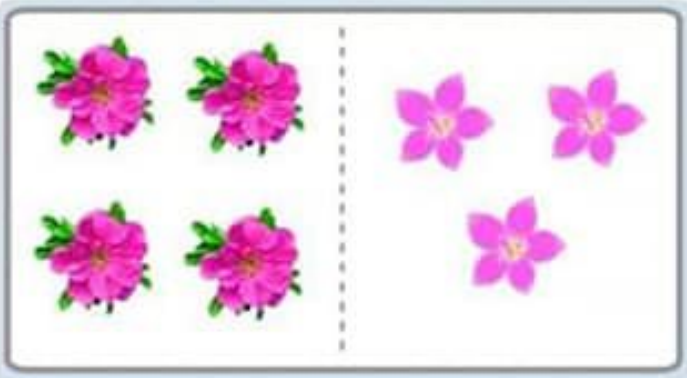

4 + 3 = ☐

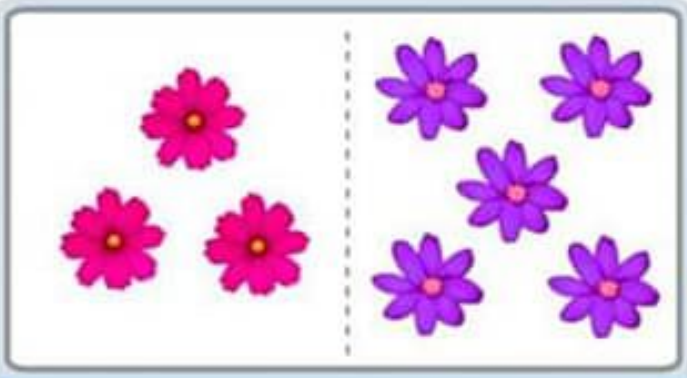

3 + 5 = ☐

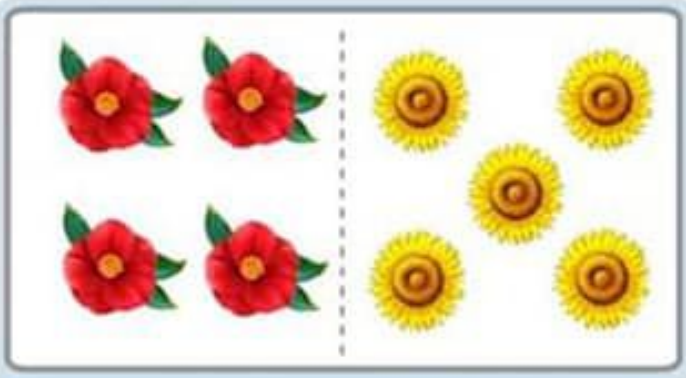

4 + 5 = ☐

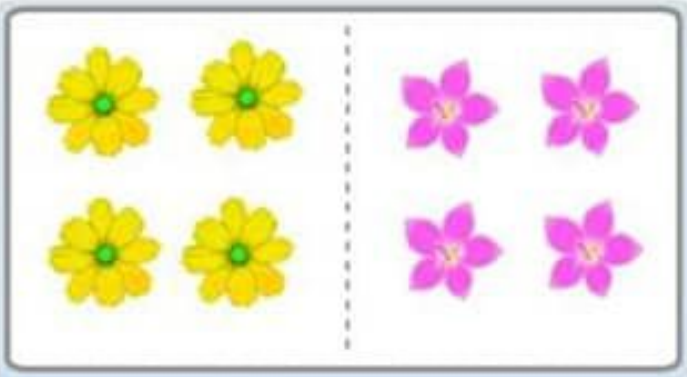

4 + 4 = ☐

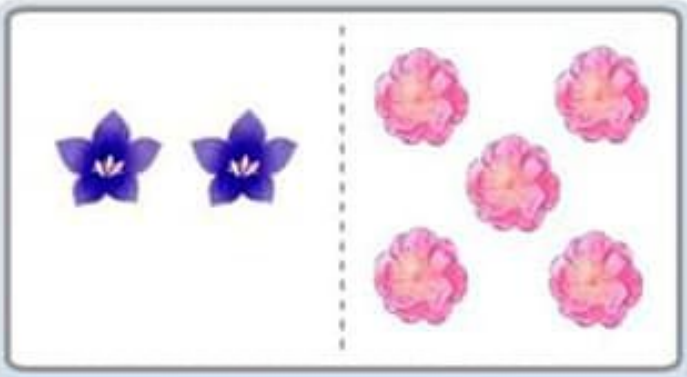

2 + 5 = ☐

تمارين في الرياضيات للسنة الاولى ابتدائي

الاعداد والحساب

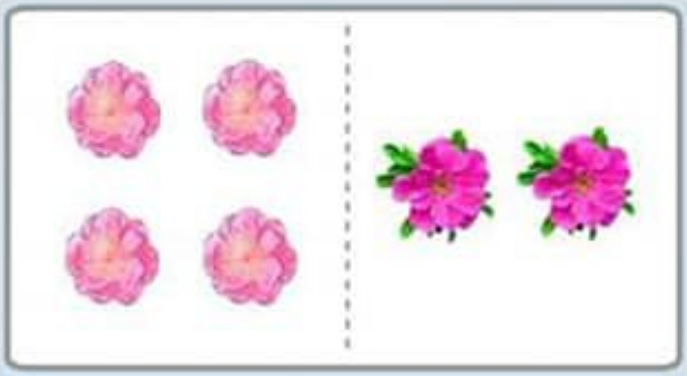

4 + 2 = ☐

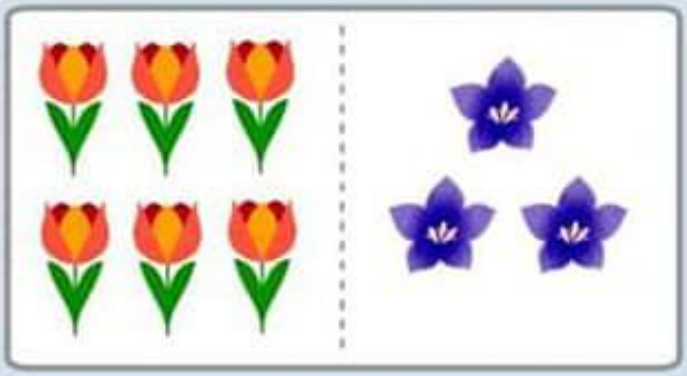

6 + 3 = ☐

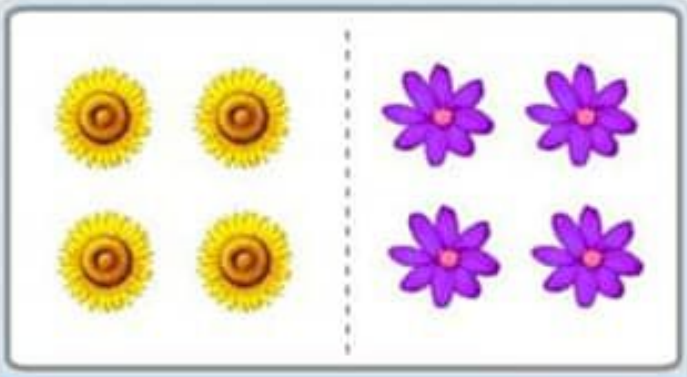

4 + 4 = ☐

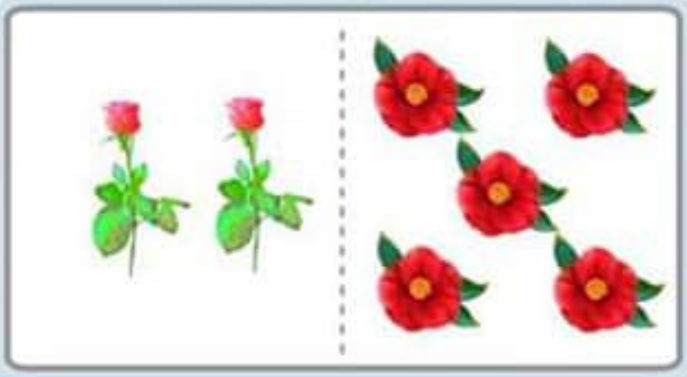

2 + 5 = ☐

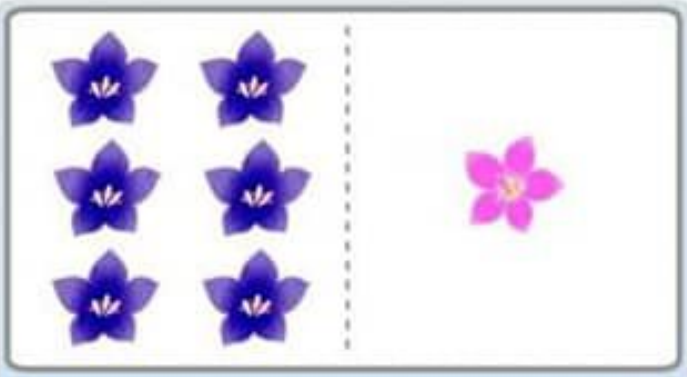

6 + 1 = ☐

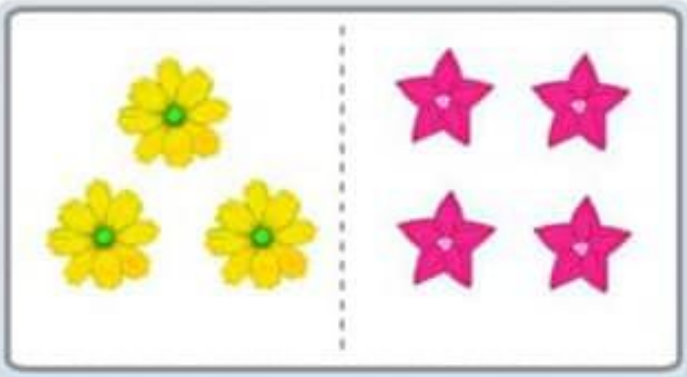

3 + 4 = ☐

تمارين في الرياضيات للسنة الاولى ابتدائي

الاعداد والحساب

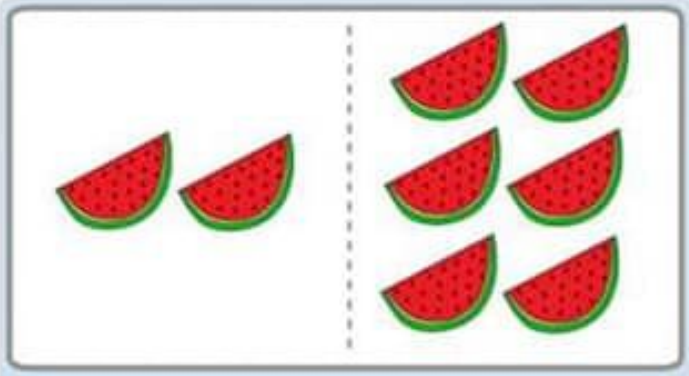

2 + 6 = ☐

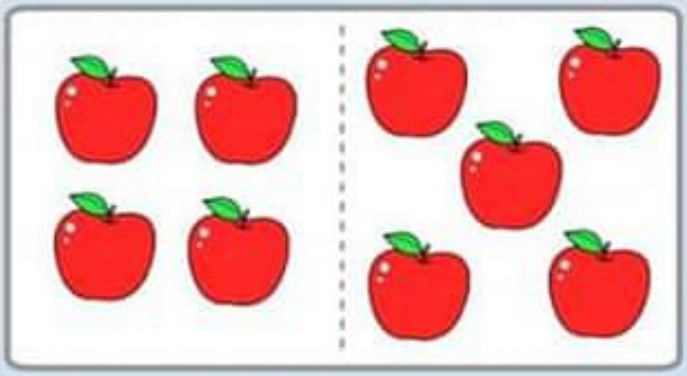

4 + 5 = ☐

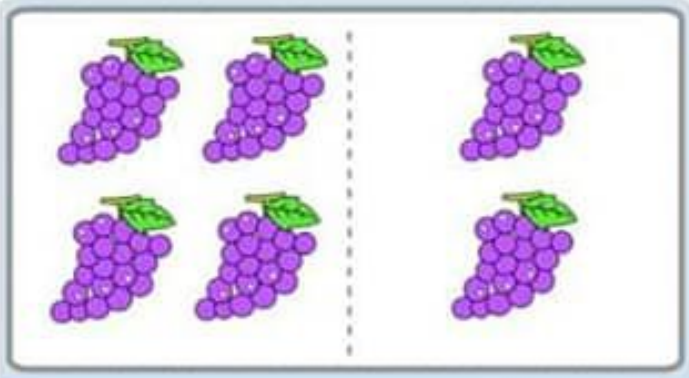

4 + 2 = ☐

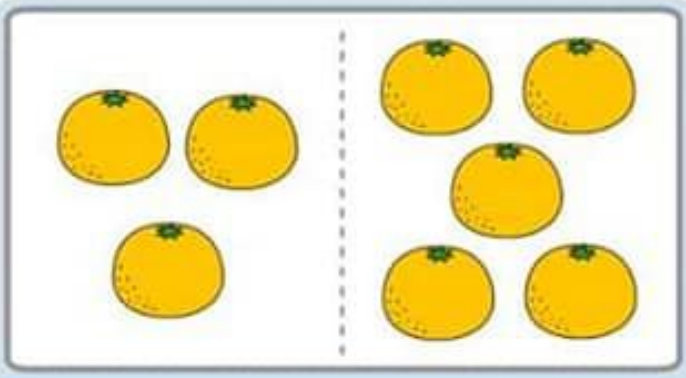

3 + 5 = ☐

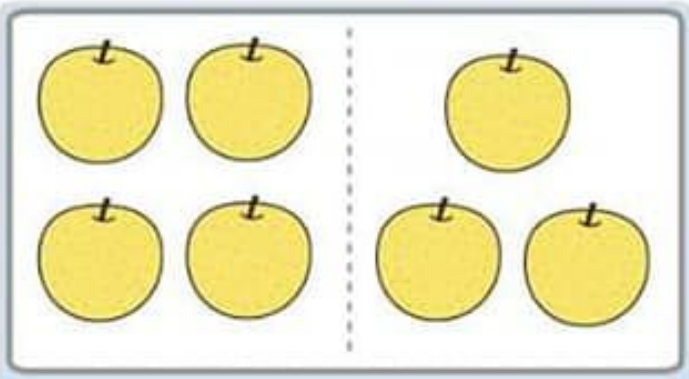

4 + 3 = ☐

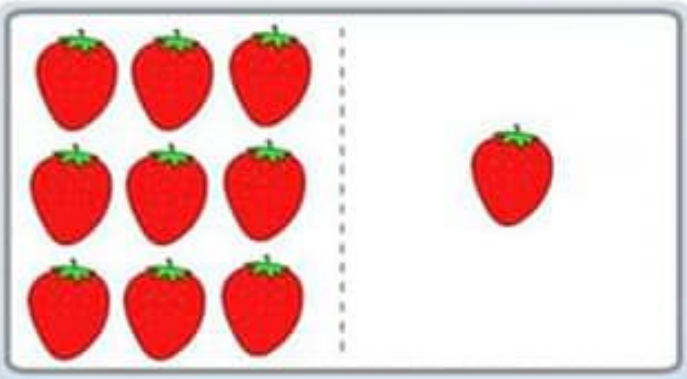

9 + 1 = ☐

تمارين في الرياضيات للسنة الاولى ابتدائي

الاعداد والحساب

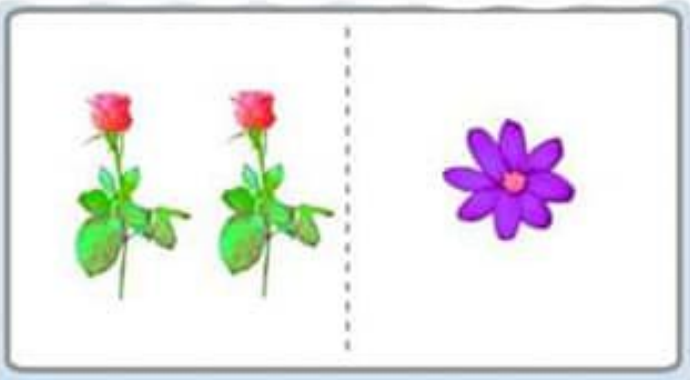

2 + 1 = ☐

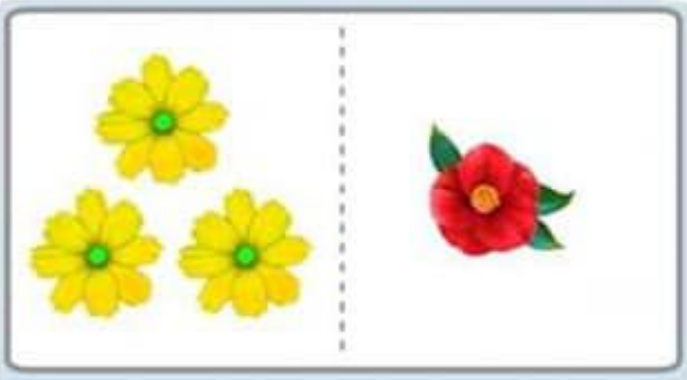

3 + 1 = ☐

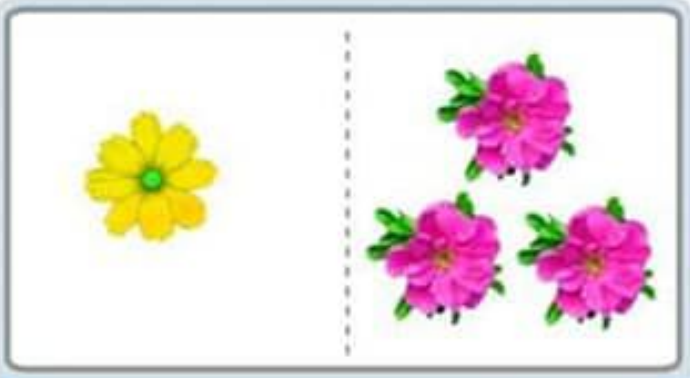

1 + 3 = ☐

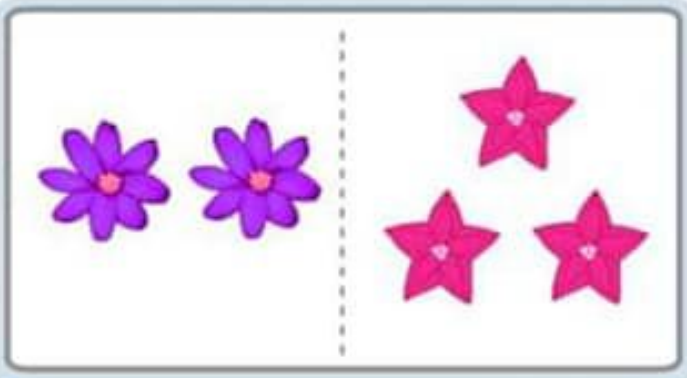

2 + 3 = ☐

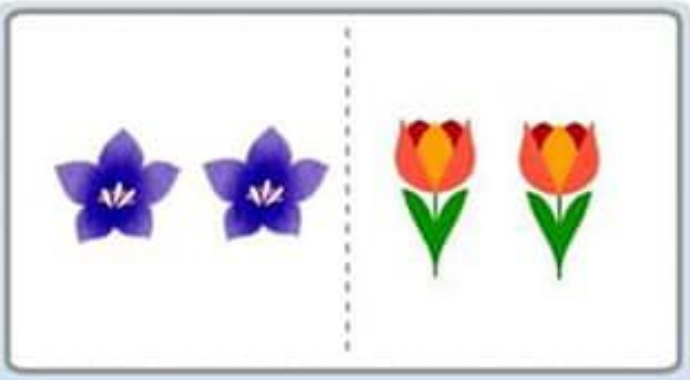

2 + 2 = ☐

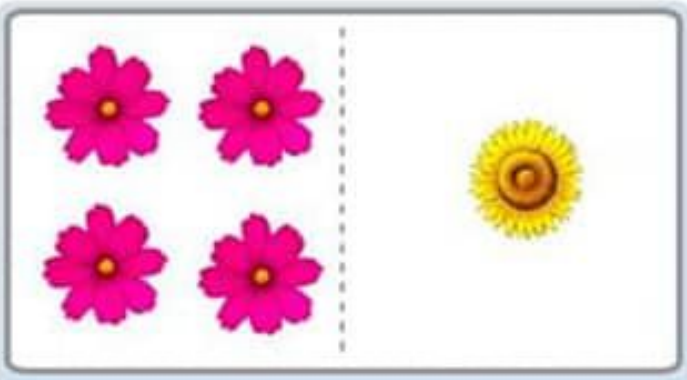

4 + 1 = ☐

تمارين متنوعة للسنة اولى

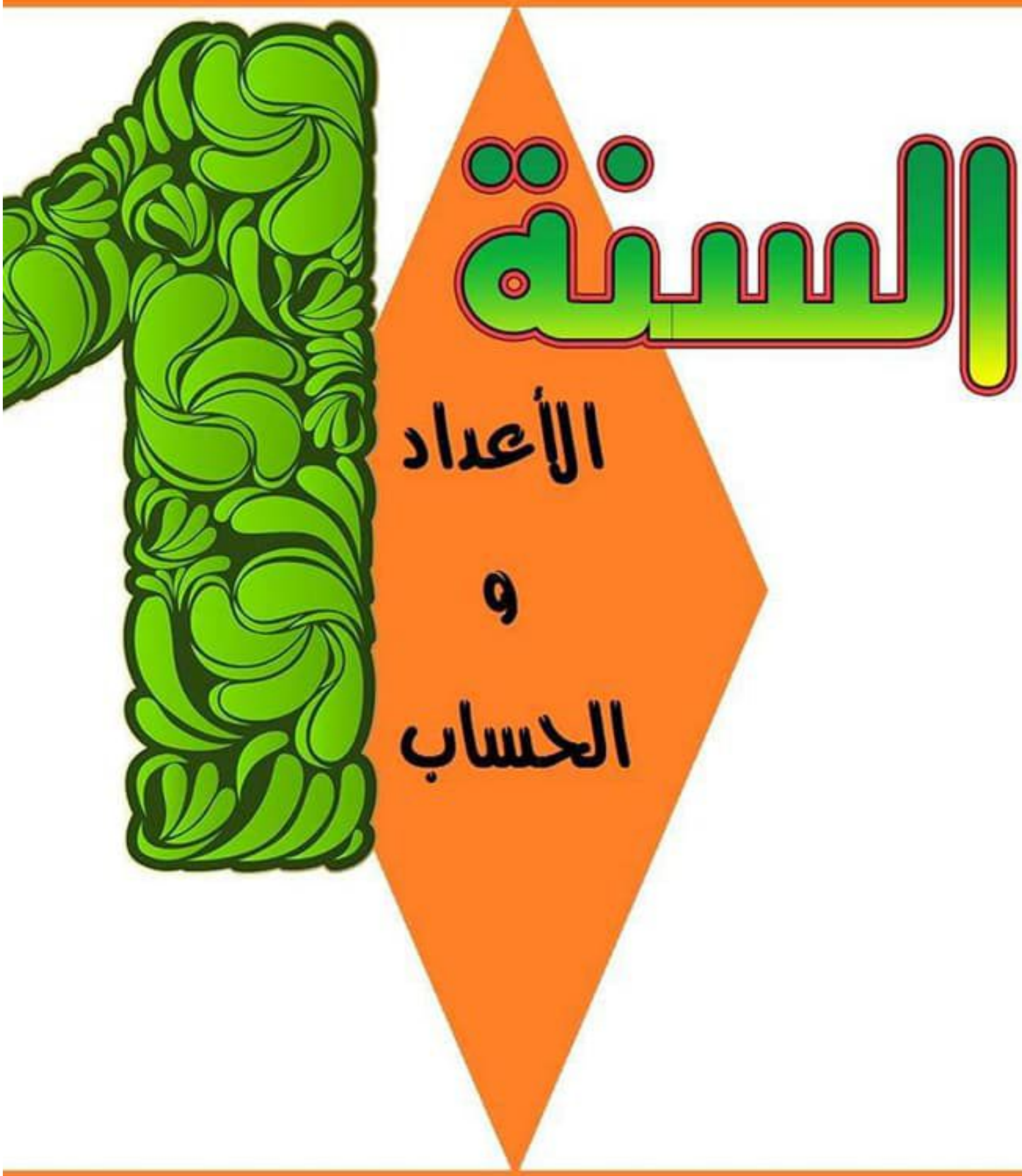

-الأطلس التعليمي للمرحلة الابتدائية- افكار تربوية

تمارين في الرياضيات للسنة الاولى ابتدائي

الاعداد والحساب

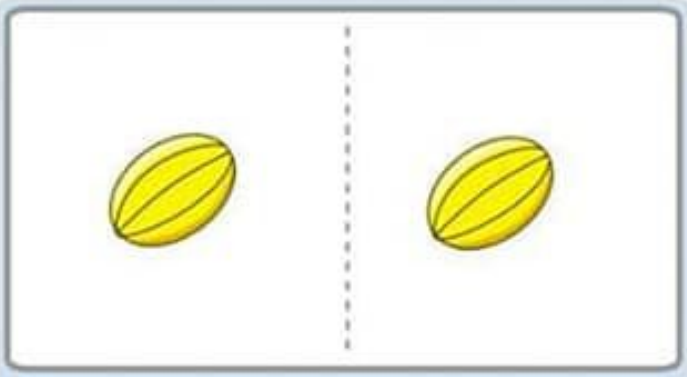

1 + 1 = ☐

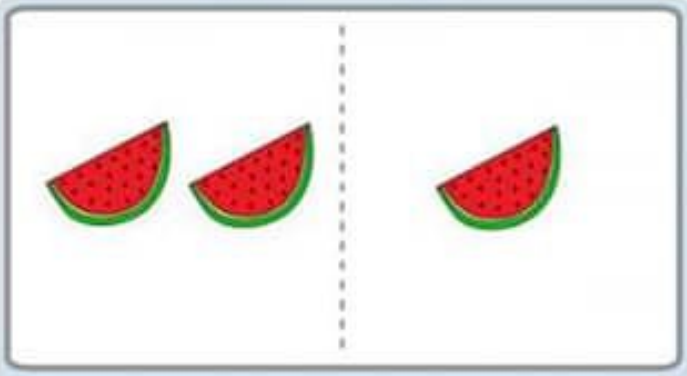

2 + 1 = ☐

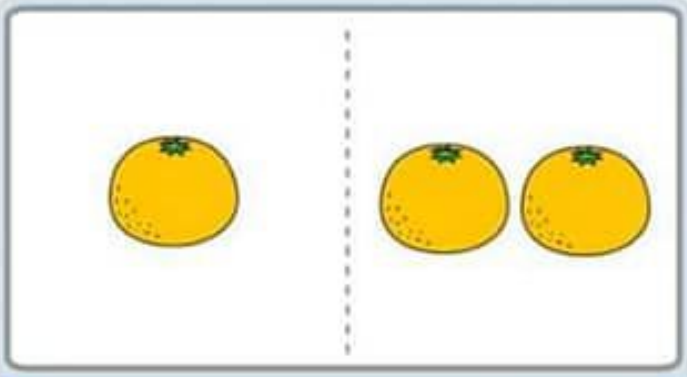

1 + 2 = ☐

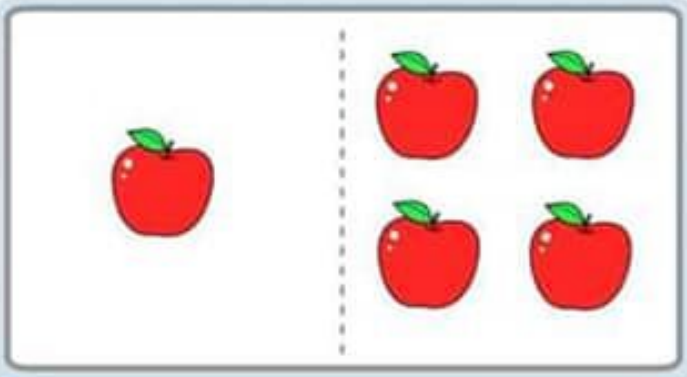

1 + 4 = ☐

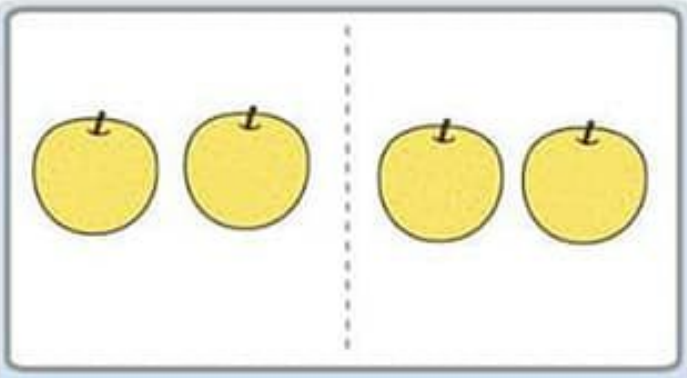

2 + 2 = ☐

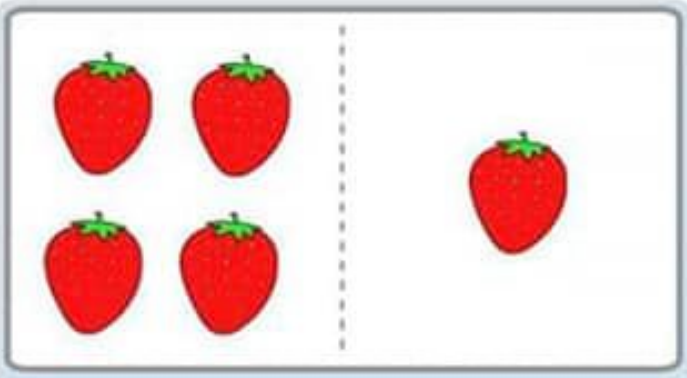

4 + 1 = ☐

تمارين في الرياضيات للسنة الاولى ابتدائي

الاعداد والحساب

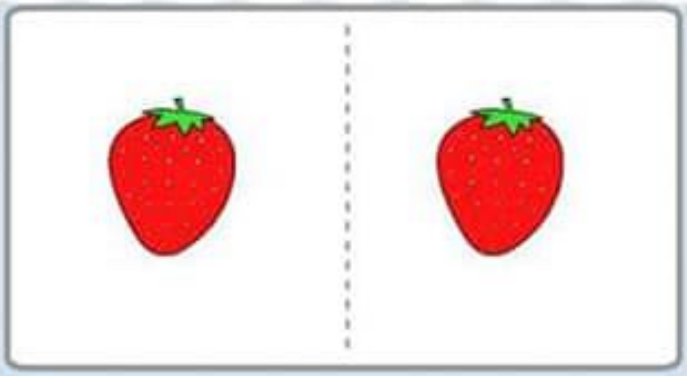

1 + 1 = ☐

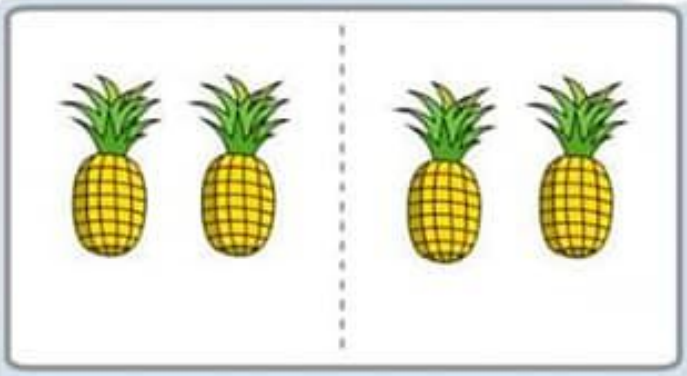

2 + 2 = ☐

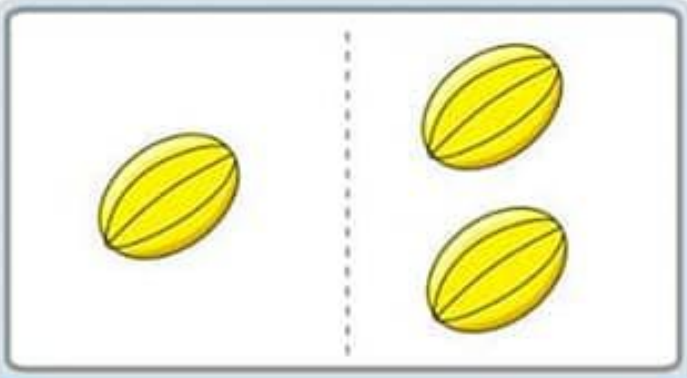

1 + 2 = ☐

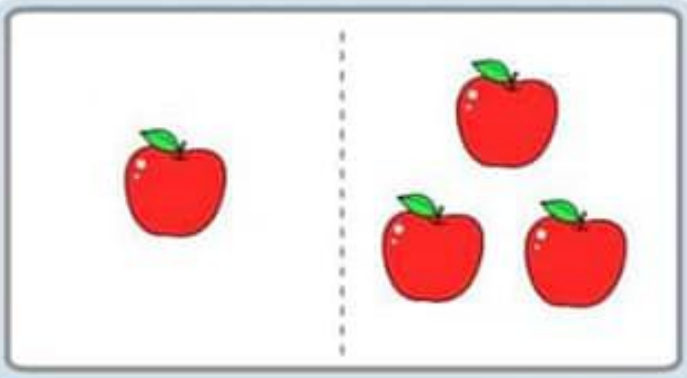

1 + 3 = ☐

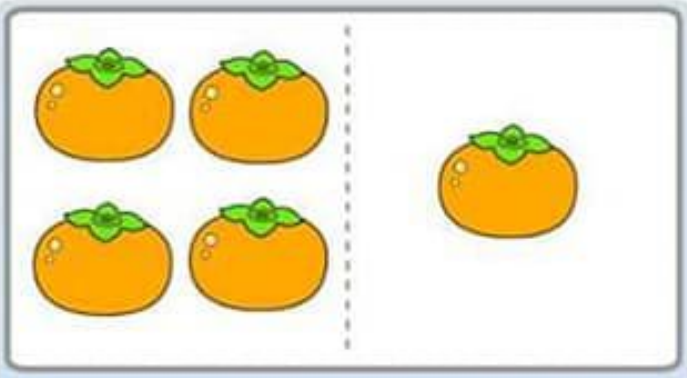

4 + 1 = ☐

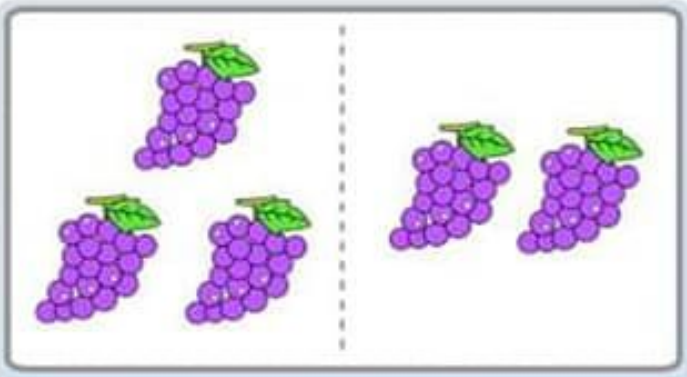

3 + 2 = ☐

تمارين في الرياضيات للسنة الاولى ابتدائي

الاعداد والحساب

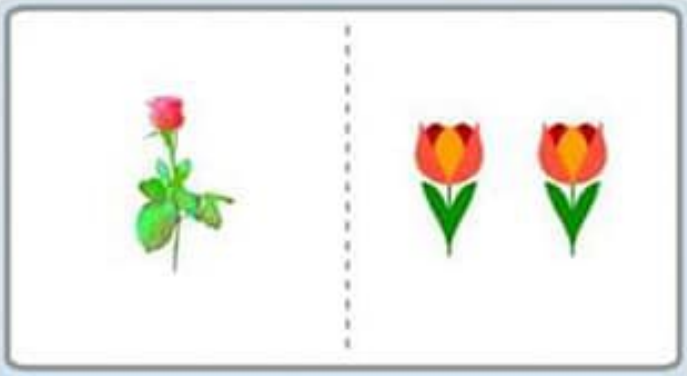

1 + 2 = ☐

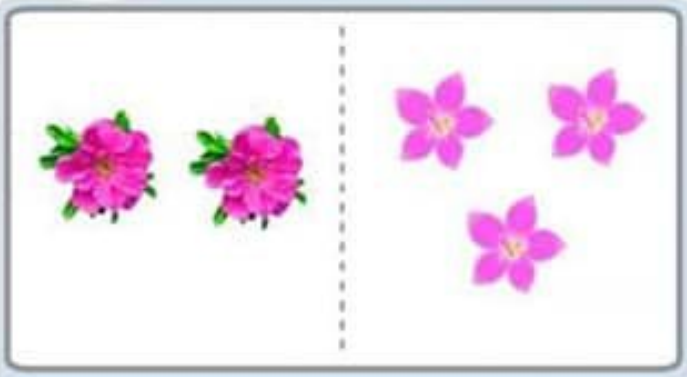

2 + 3 = ☐

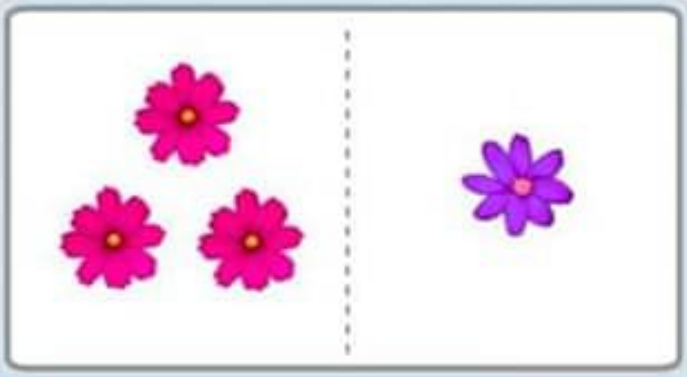

3 + 1 = ☐

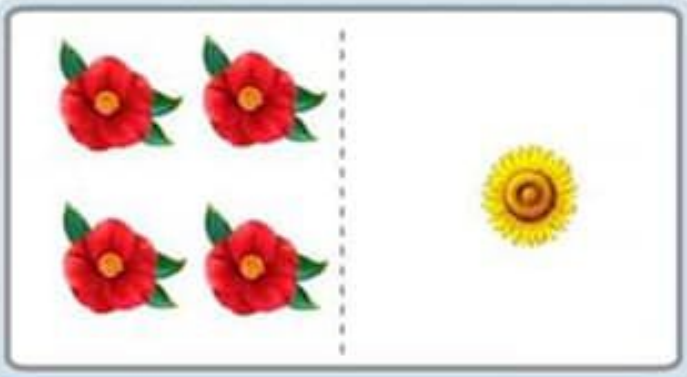

4 + 1 = ☐

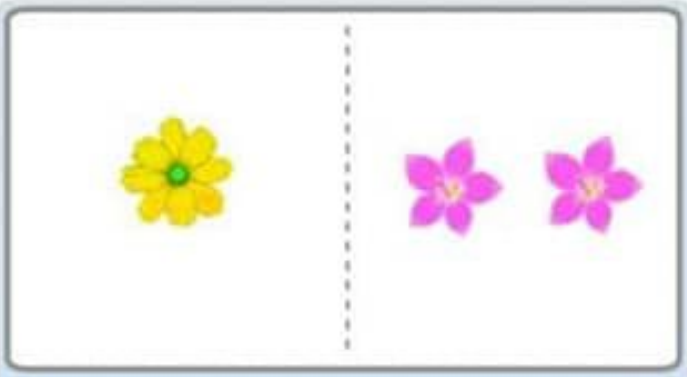

1 + 2 = ☐

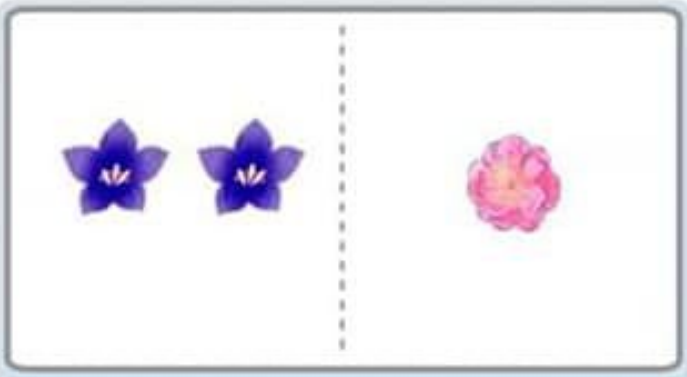

2 + 1 = ☐

تمارين في الرياضيات للسنة الاولى ابتدائي

الاعداد والحساب

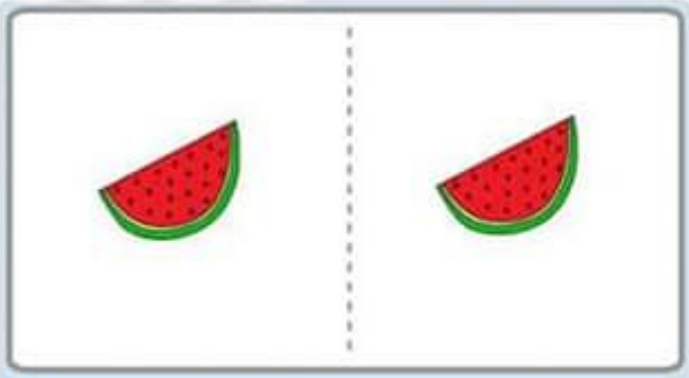

1 + 1 = ☐

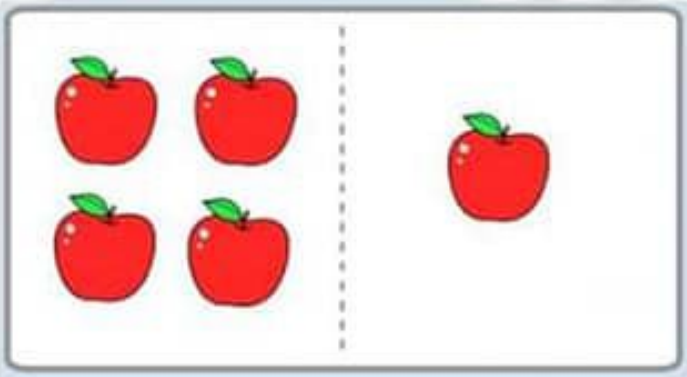

4 + 1 = ☐

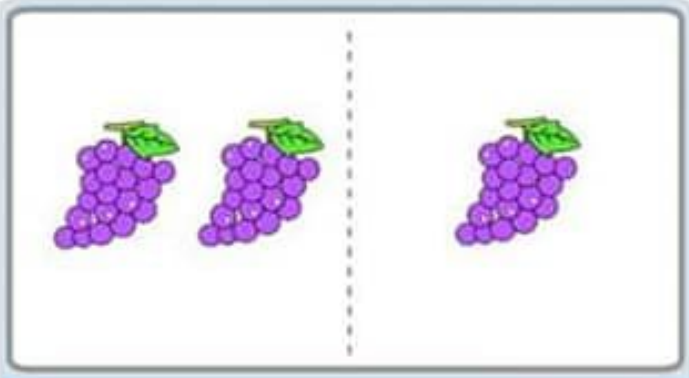

2 + 1 = ☐

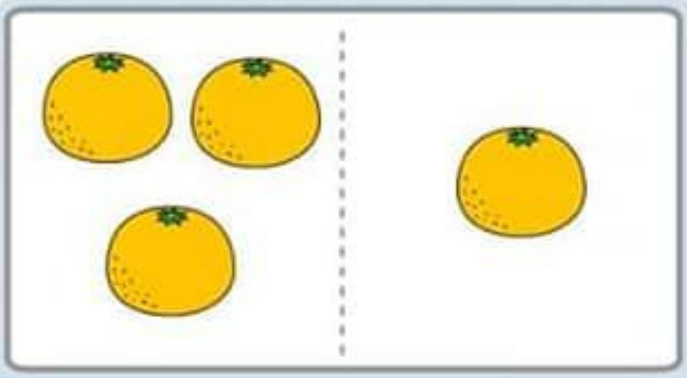

3 + 1 = ☐

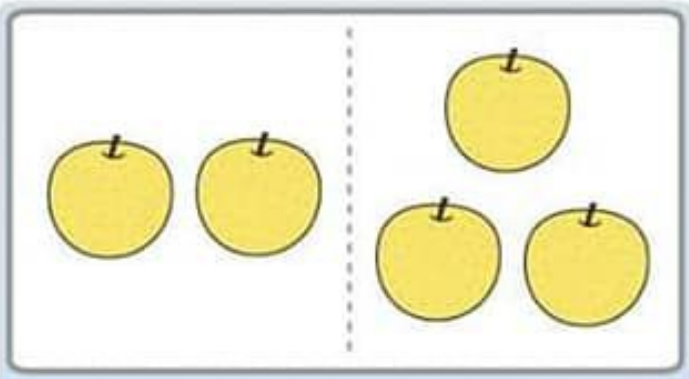

2 + 3 = ☐

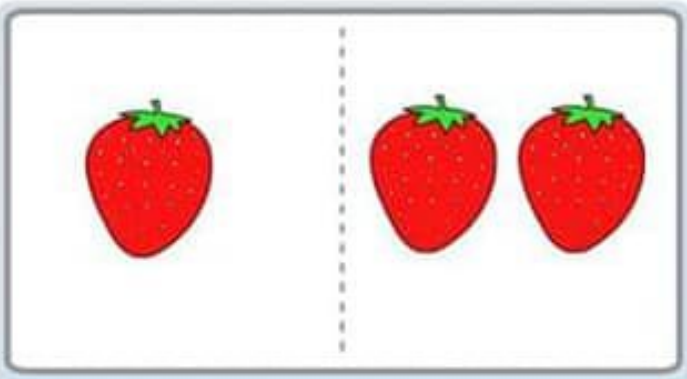

1 + 2 = ☐

تمارين في الرياضيات للسنة الاولى ابتدائي

الاعداد والحساب

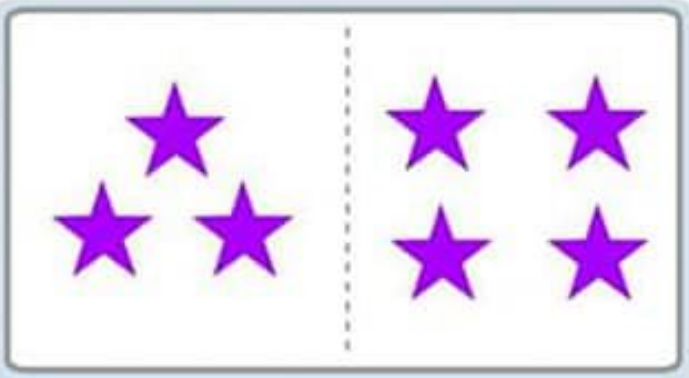

3 + 4 = ☐

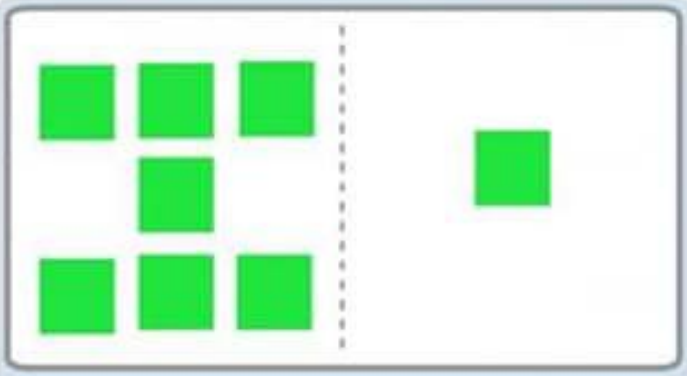

7 + 1 = ☐

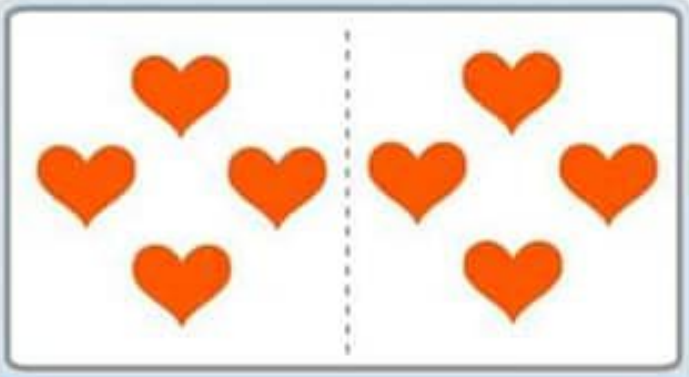

4 + 4 = ☐

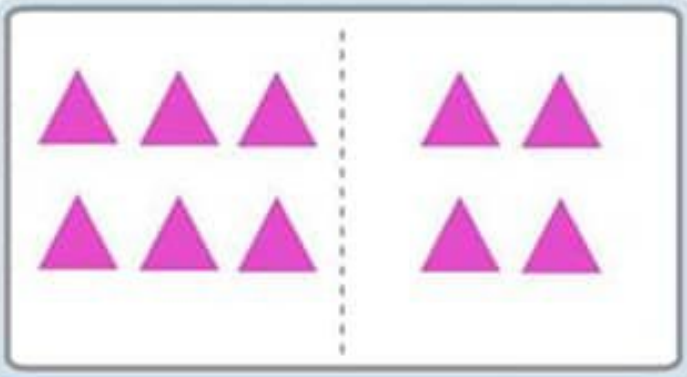

6 + 4 = ☐

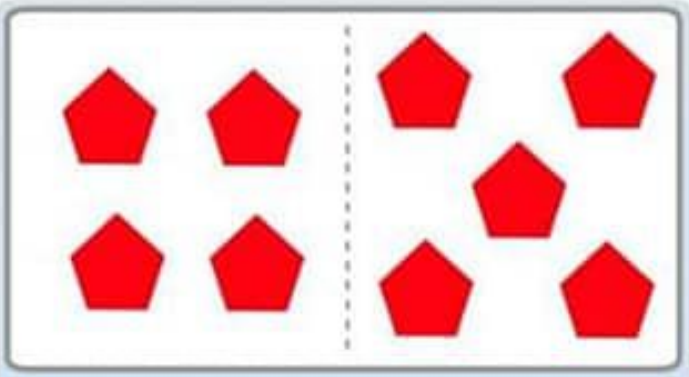

4 + 5 = ☐

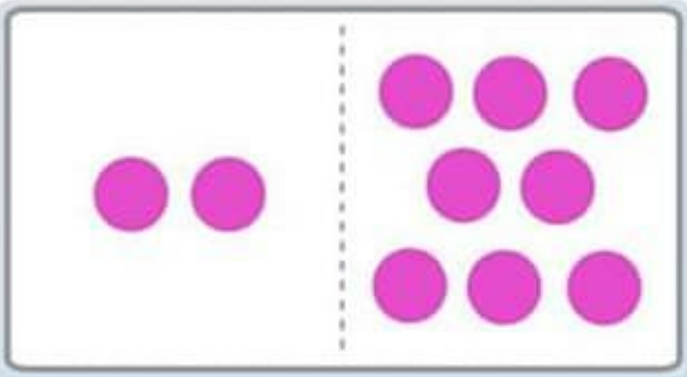

2 + 8 = ☐

تمارين في الرياضيات للسنة الاولى ابتدائي

الاعداد والحساب

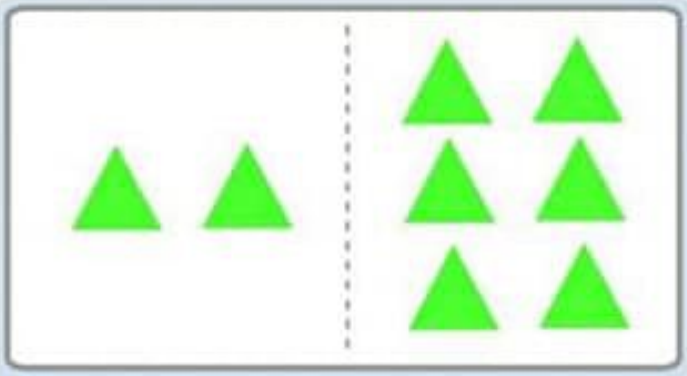

2 + 6 = ☐

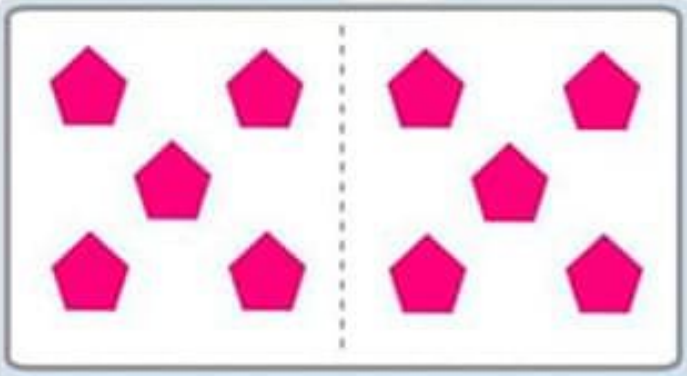

5 + 5 = ☐

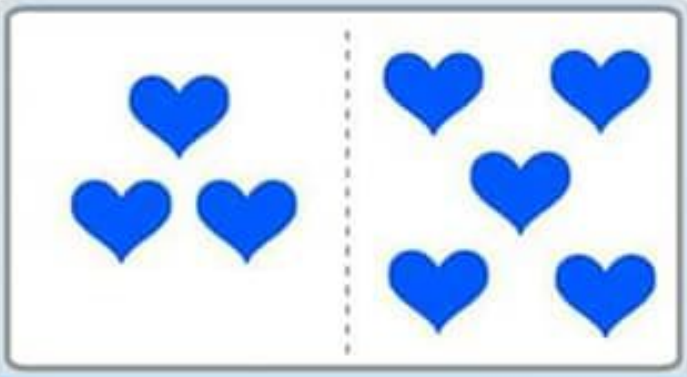

3 + 5 = ☐

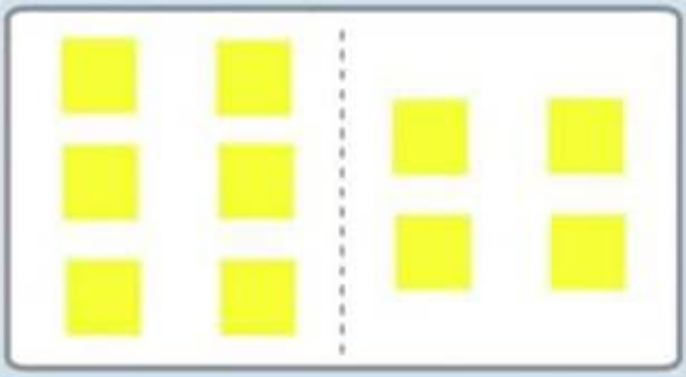

6 + 4 = ☐

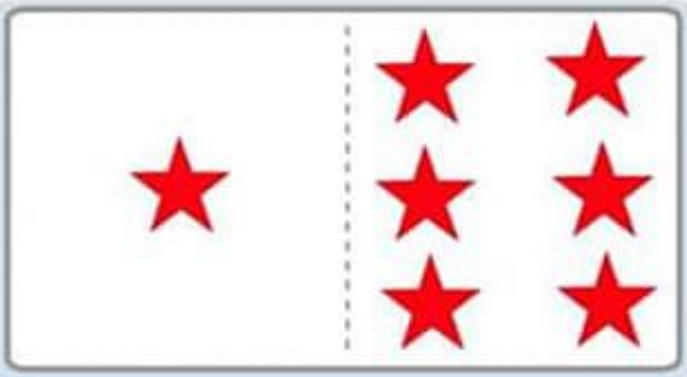

1 + 6 = ☐

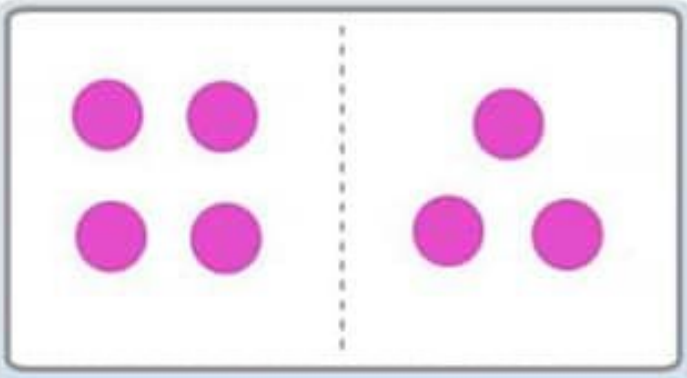

4 + 3 = ☐

تمارين في الرياضيات للسنة الاولى ابتدائي

الاعداد والحساب

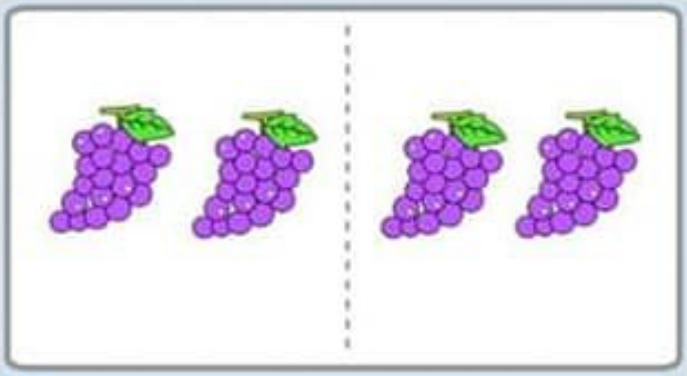

2 + 2 = ☐

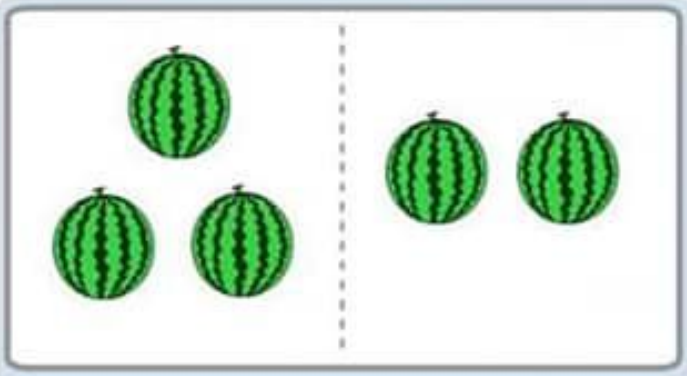

3 + 2 = ☐

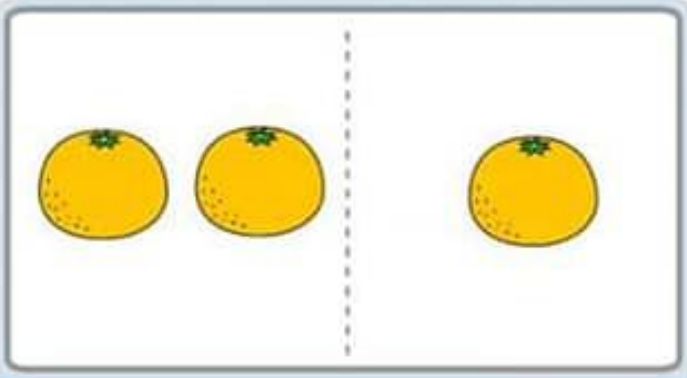

2 + 1 = ☐

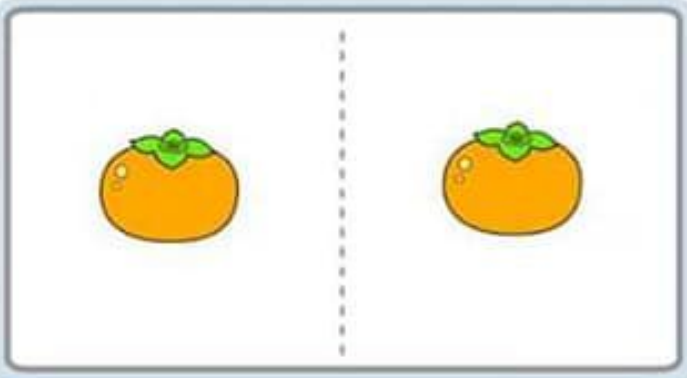

1 + 1 = ☐

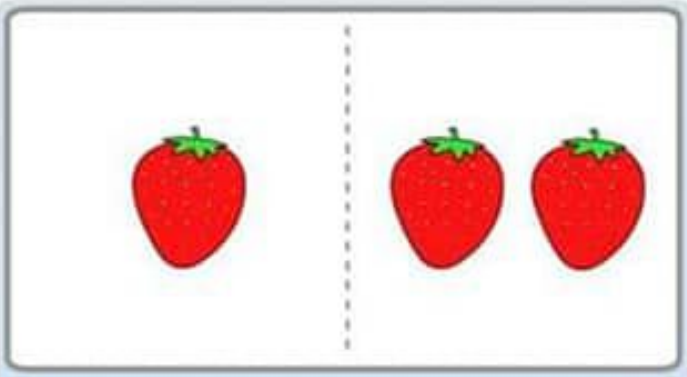

1 + 2 = ☐

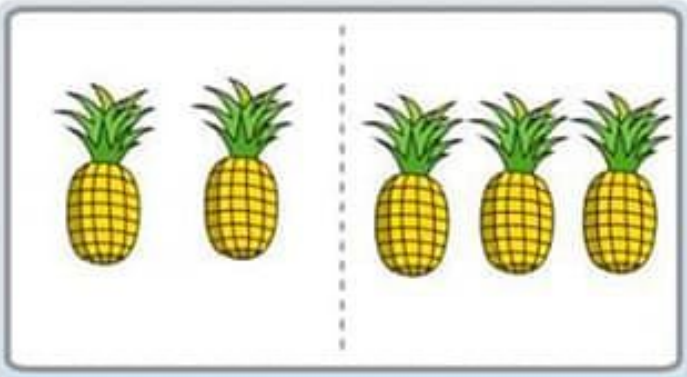

2 + 3 = ☐

تمارين في الرياضيات للسنة الاولى ابتدائي

الاعداد والحساب

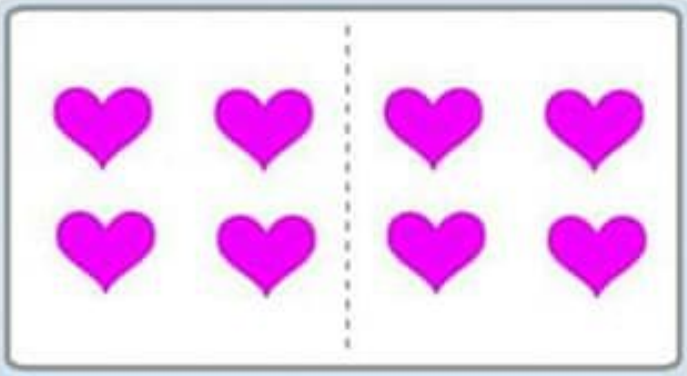

4 + 4 = ☐

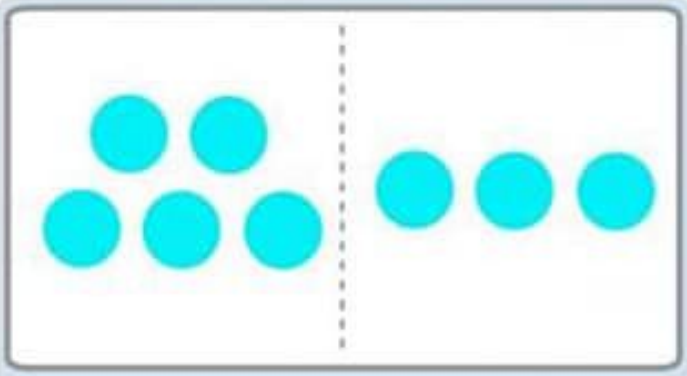

5 + 3 = ☐

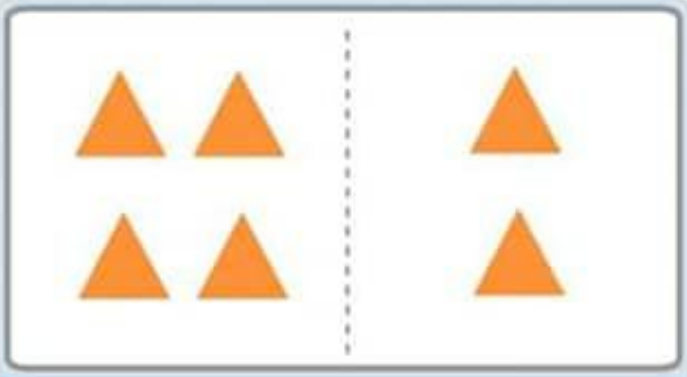

4 + 2 = ☐

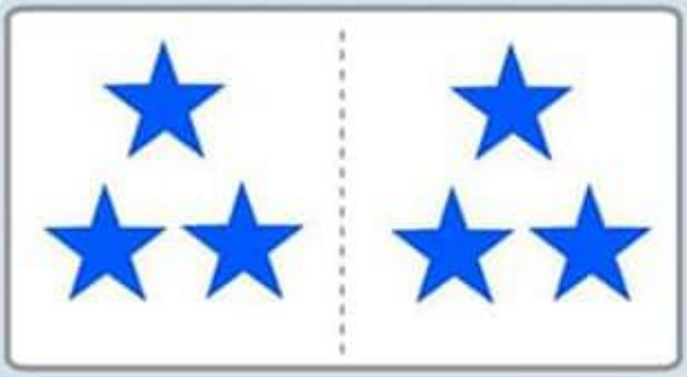

3 + 3 = ☐

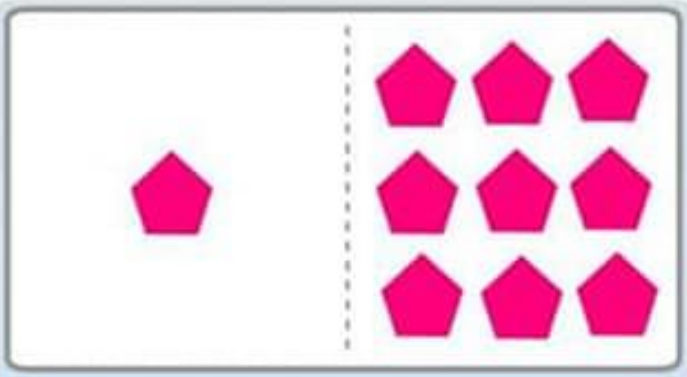

1 + 9 = ☐

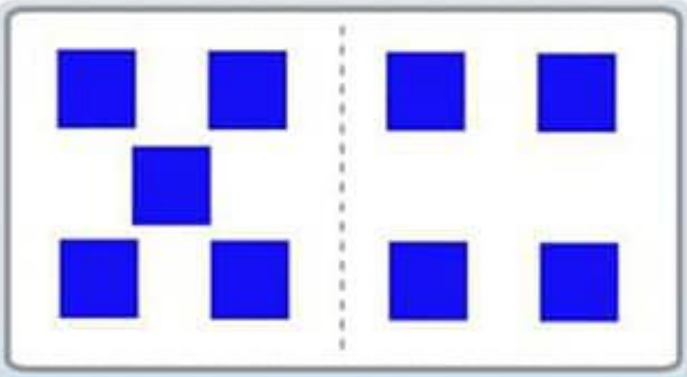

5 + 4 = ☐

تمارين في الرياضيات للسنة الاولى ابتدائي

الاعداد والحساب

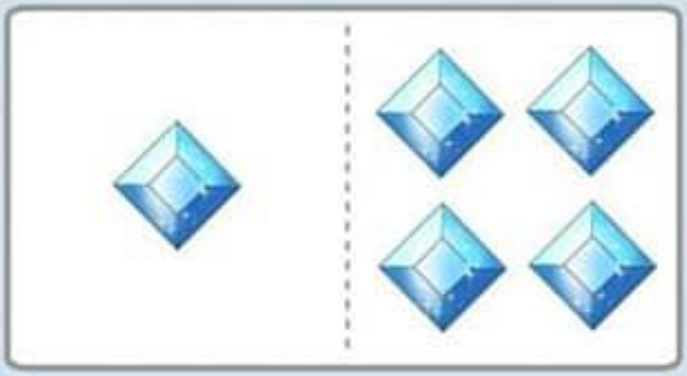

1 + 4 = ☐

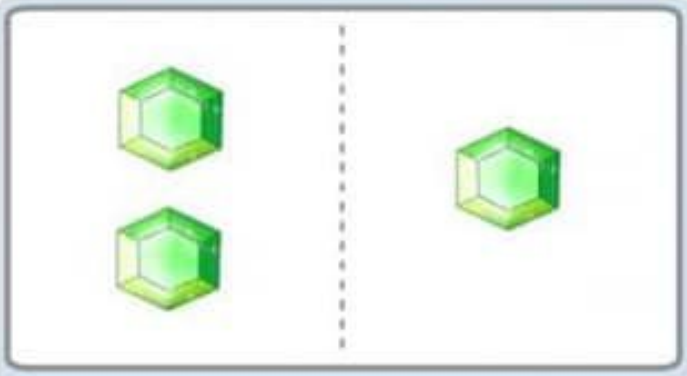

2 + 1 = ☐

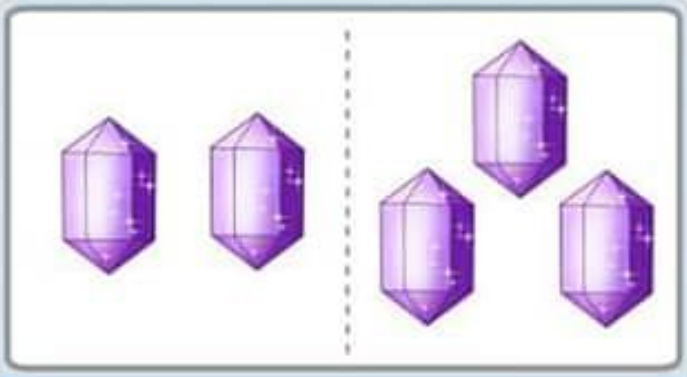

2 + 3 = ☐

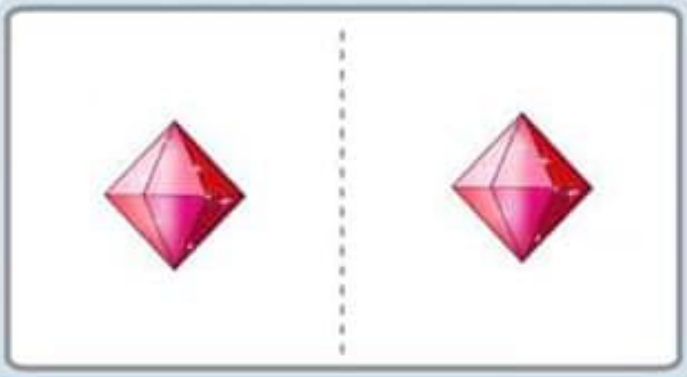

1 + 1 = ☐

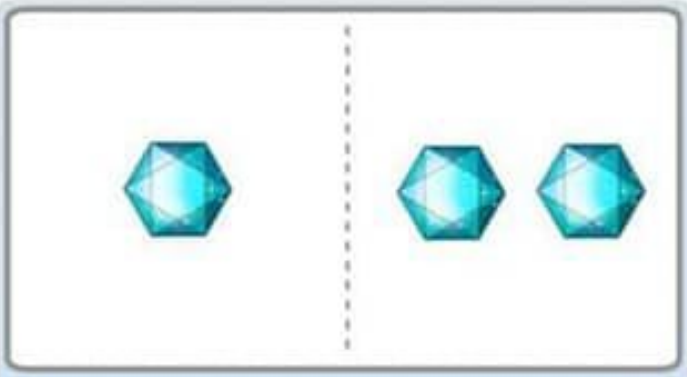

1 + 2 = ☐

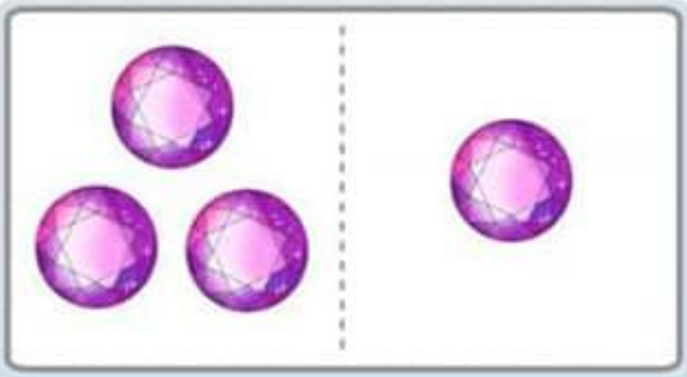

3 + 1 = ☐

تمارين في الرياضيات للسنة الاولى ابتدائي

الاعداد والحساب

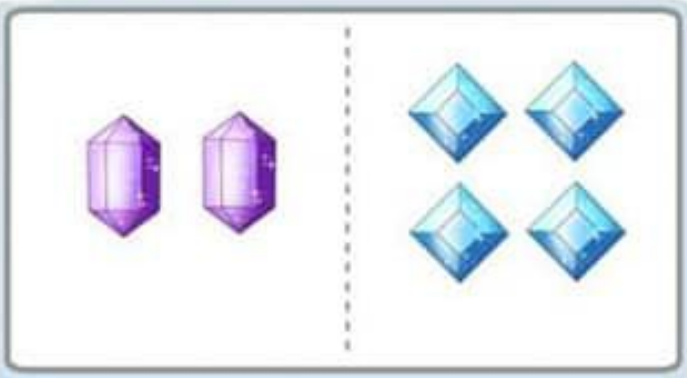

2 + 4 = ☐

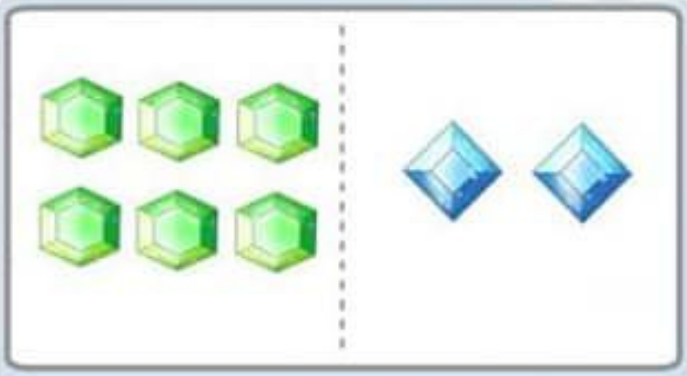

6 + 2 = ☐

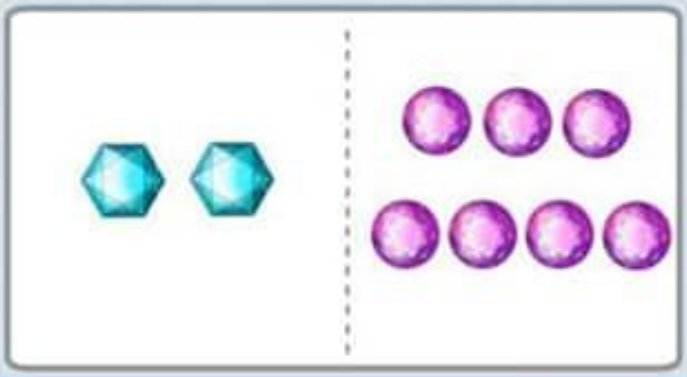

2 + 7 = ☐

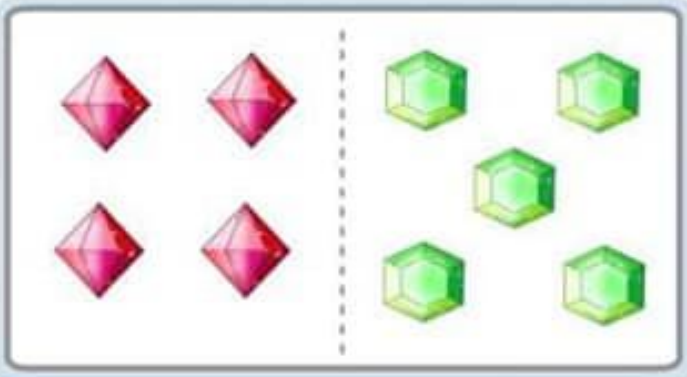

4 + 5 = ☐

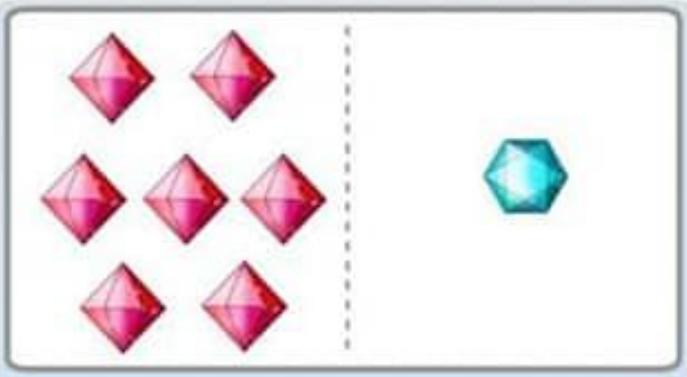

7 + 1 = ☐

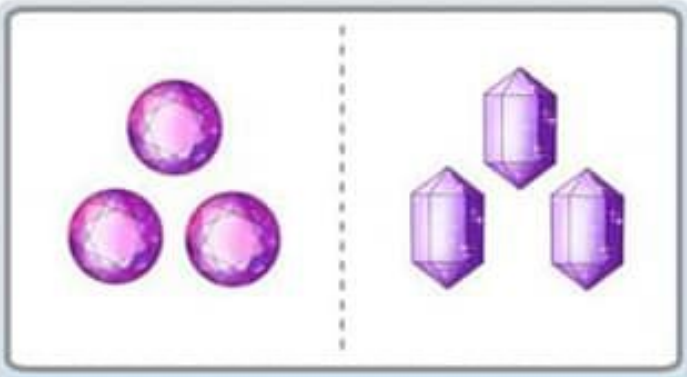

3 + 3 = ☐

تمارين في الرياضيات للسنة الاولى ابتدائي

الاعداد والحساب

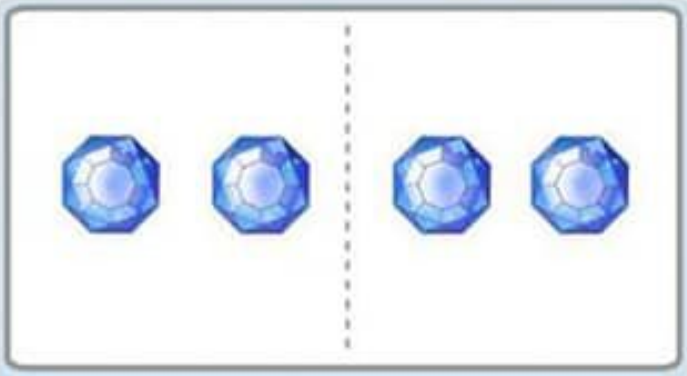

2 + 2 = ☐

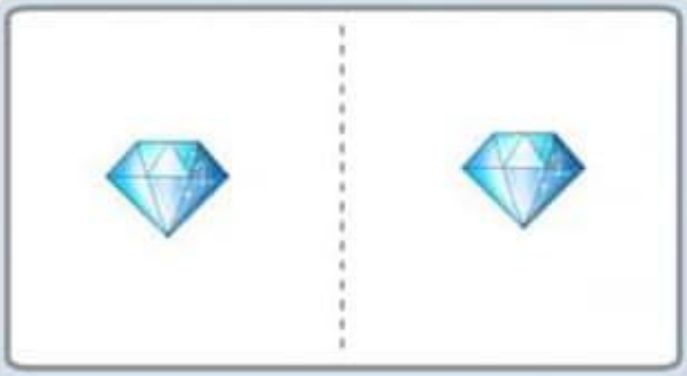

1 + 1 = ☐

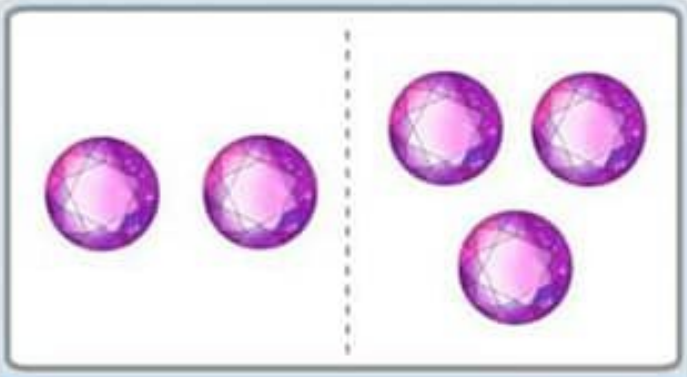

2 + 3 = ☐

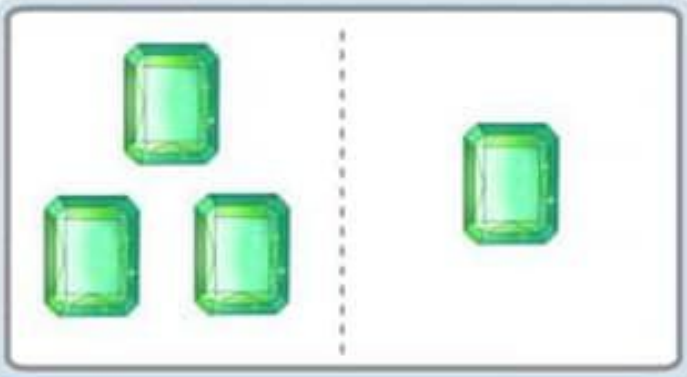

3 + 1 = ☐

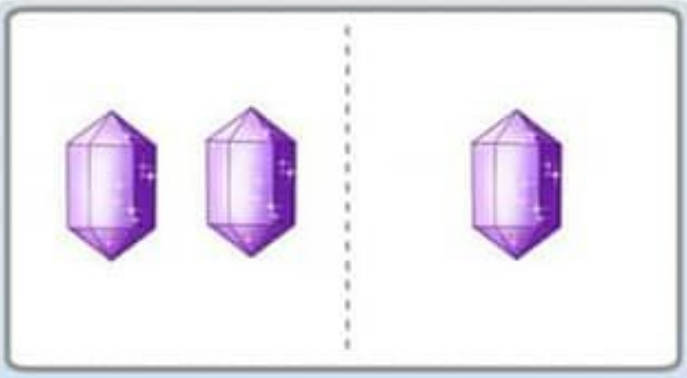

2 + 1 = ☐

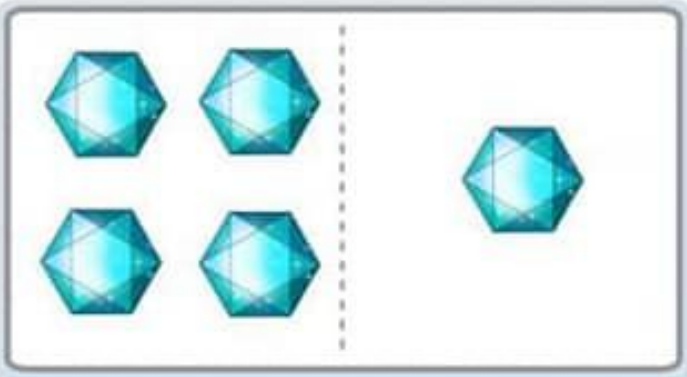

4 + 1 = ☐

تمارين في الرياضيات للسنة الاولى ابتدائي

الاعداد والحساب

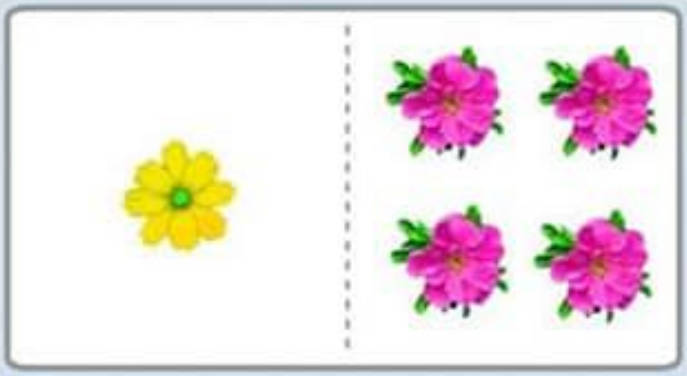

1 + 4 = ☐

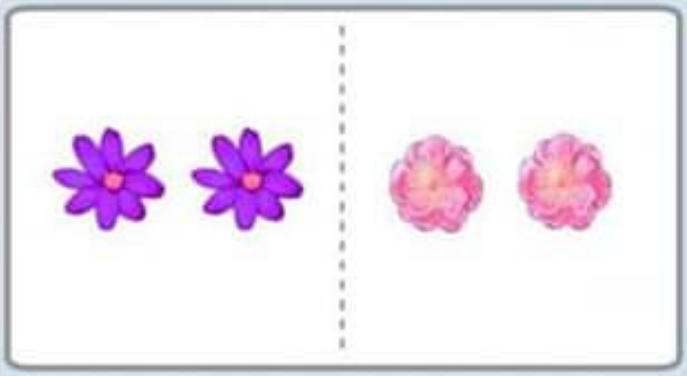

2 + 2 = ☐

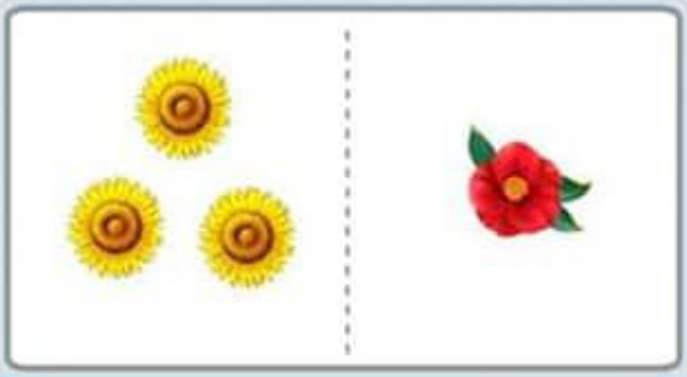

3 + 1 = ☐

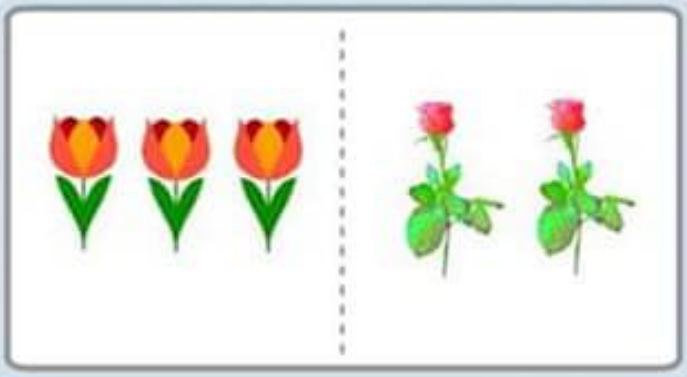

3 + 2 = ☐

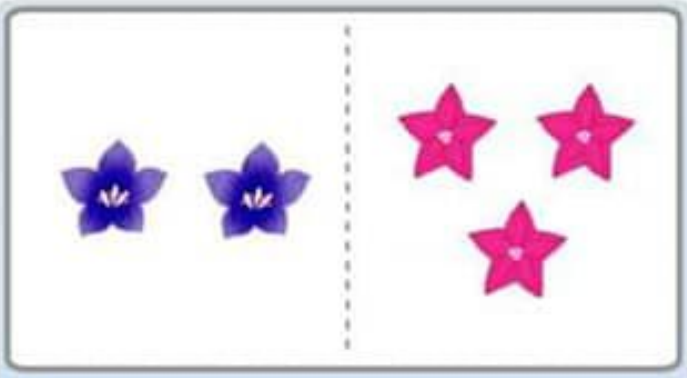

2 + 3 = ☐

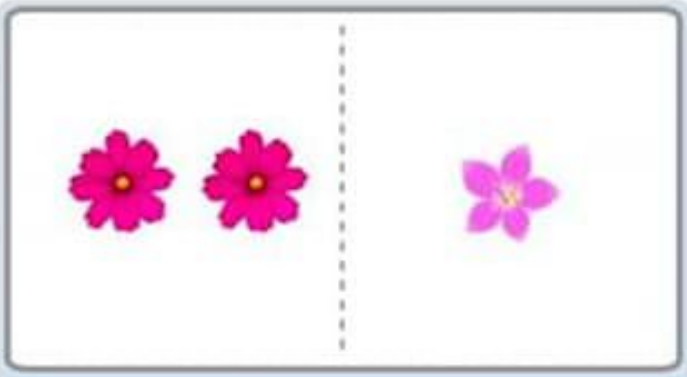

2 + 1 = ☐

تمارين في الرياضيات للسنة الاولى ابتدائي

الاعداد والحساب

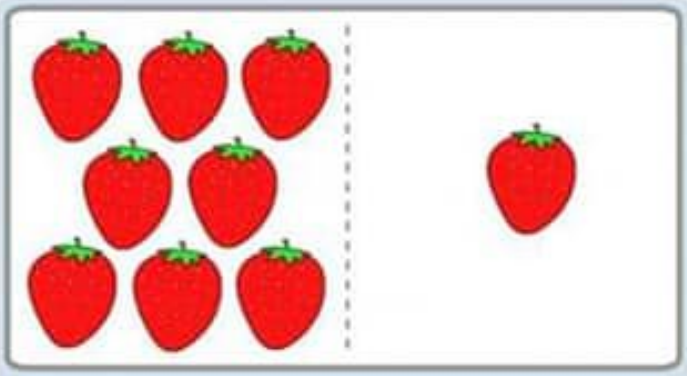

8 + 1 = ☐

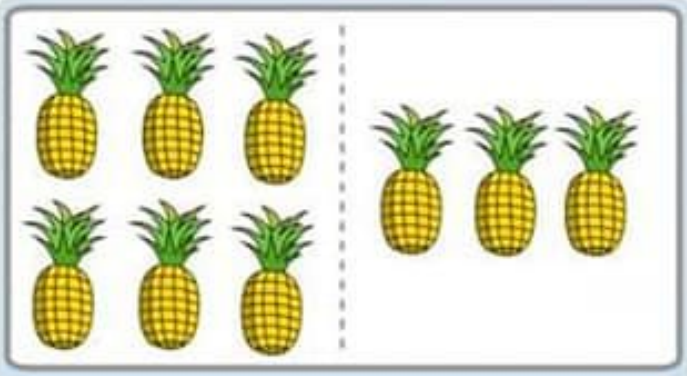

6 + 3 = ☐

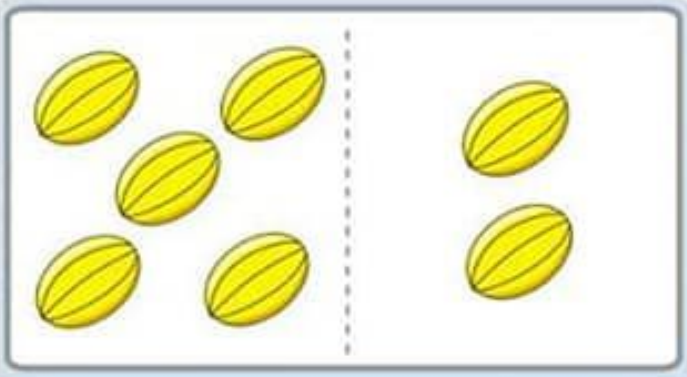

5 + 2 = ☐

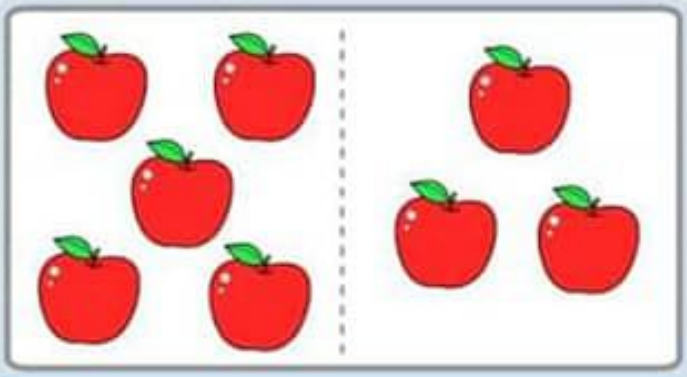

5 + 3 = ☐

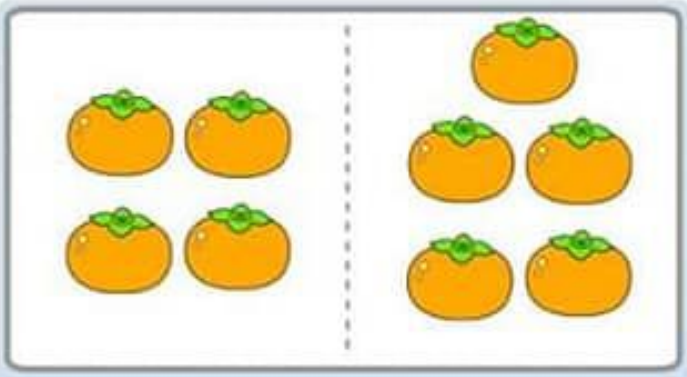

4 + 5 = ☐

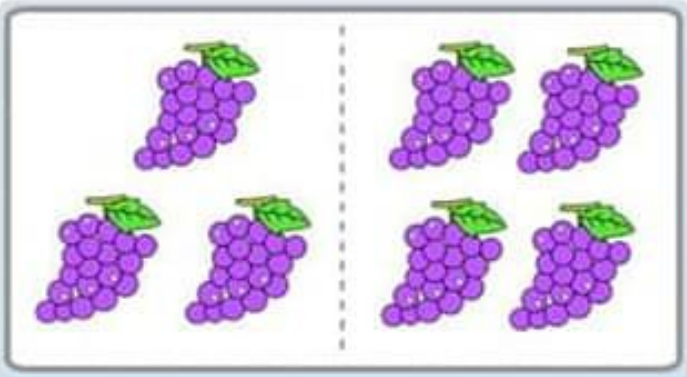

3 + 4 = ☐

تمارين في الرياضيات للسنة الاولى ابتدائي

الاعداد والحساب

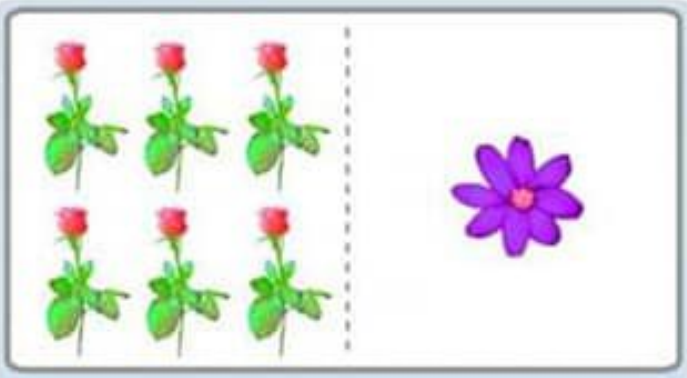

$6 + 1 = \square$

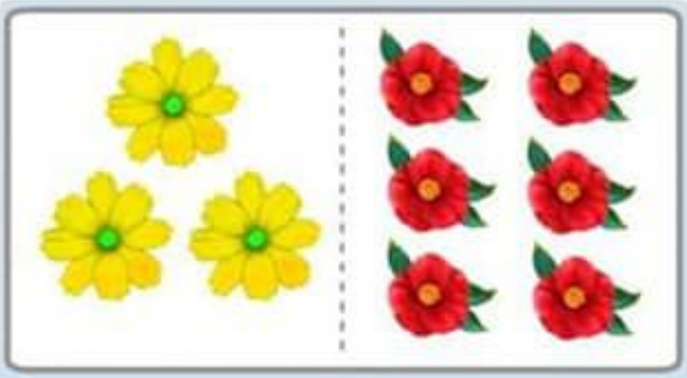

$3 + 6 = \square$

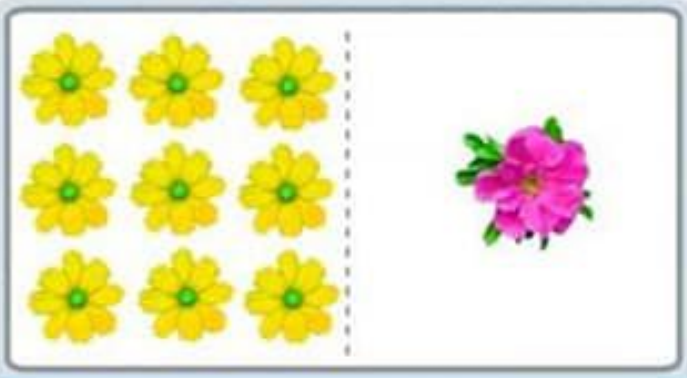

$9 + 1 = \square$

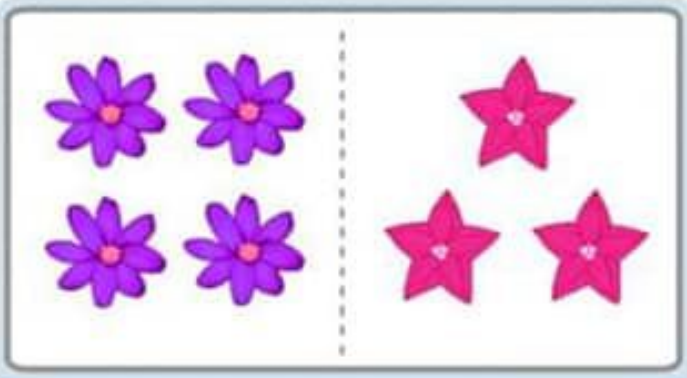

$4 + 3 = \square$

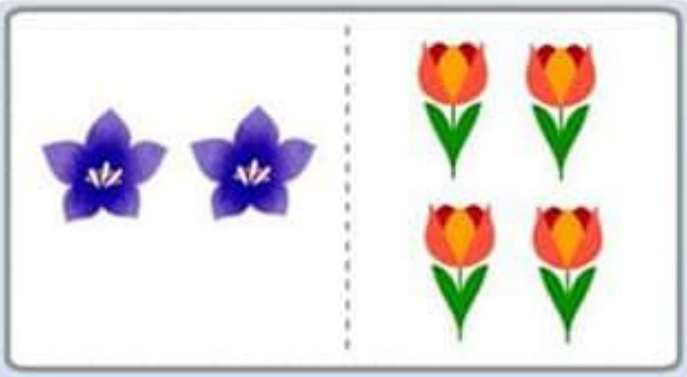

$2 + 4 = \square$

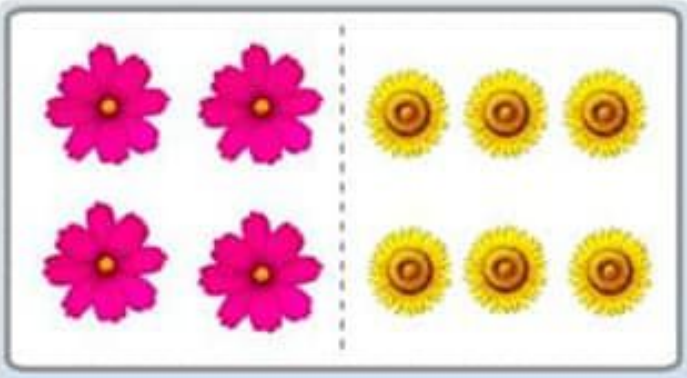

$4 + 6 = \square$

تمارين في الرياضيات للسنة الاولى ابتدائي

الاعداد والحساب

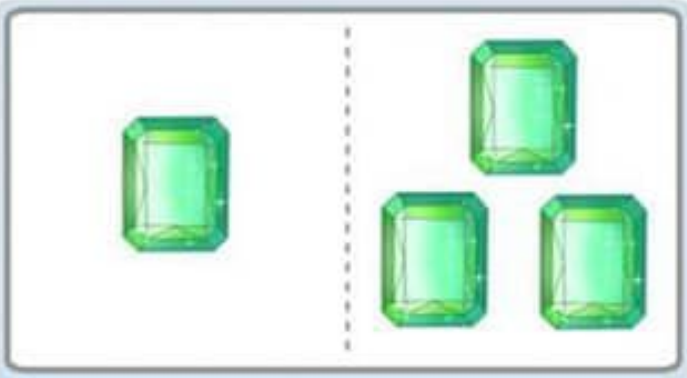

1 + 3 = ☐

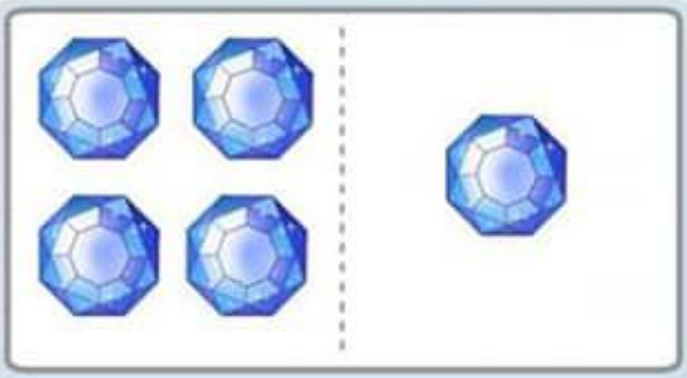

4 + 1 = ☐

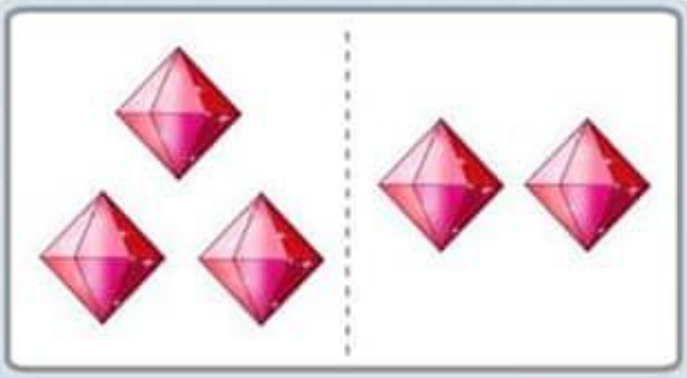

3 + 2 = ☐

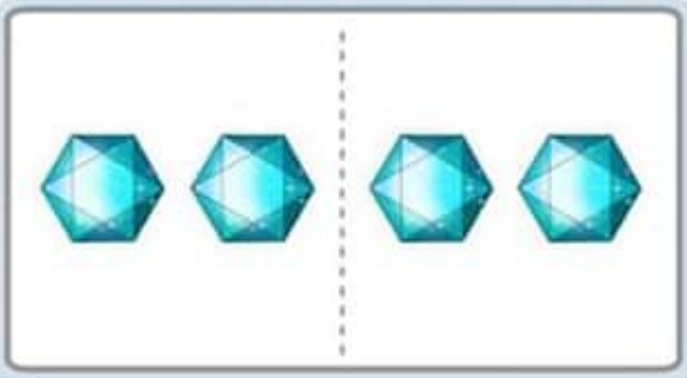

2 + 2 = ☐

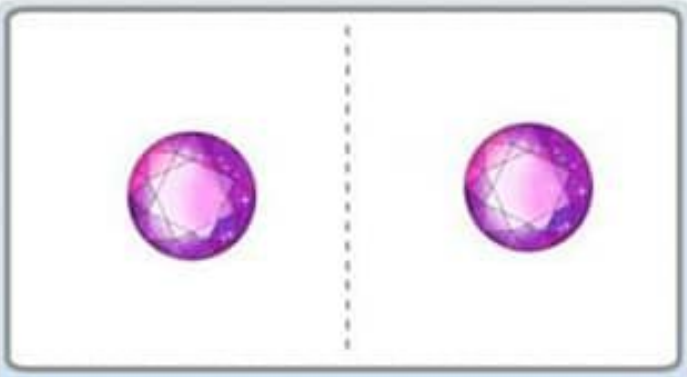

1 + 1 = ☐

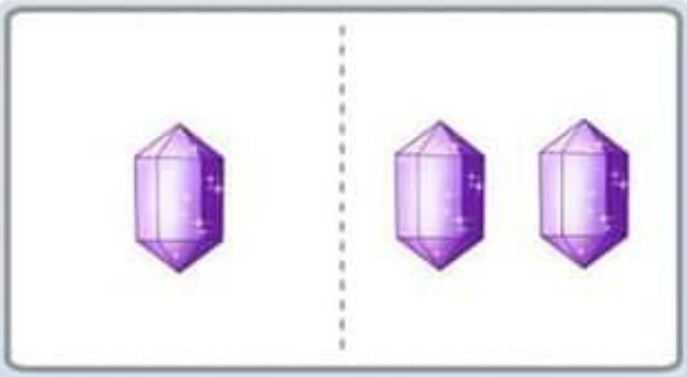

1 + 2 = ☐

تمارين في الرياضيات للسنة الاولى ابتدائي

الاعداد والحساب

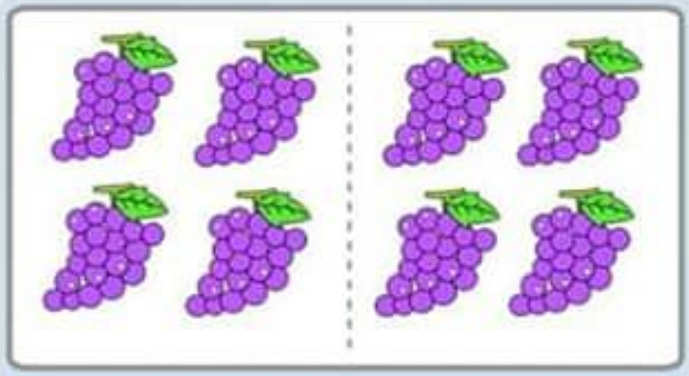

4 + 4 = ☐

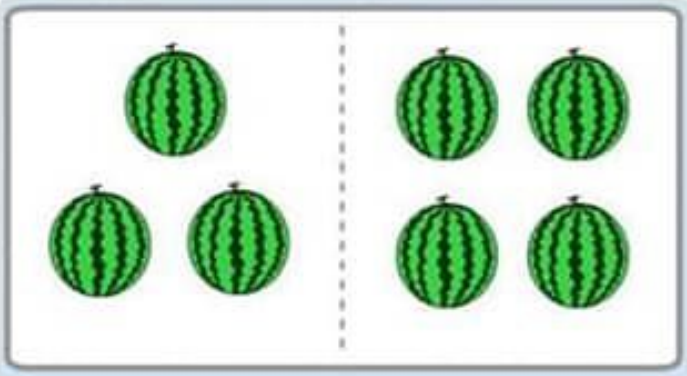

3 + 4 = ☐

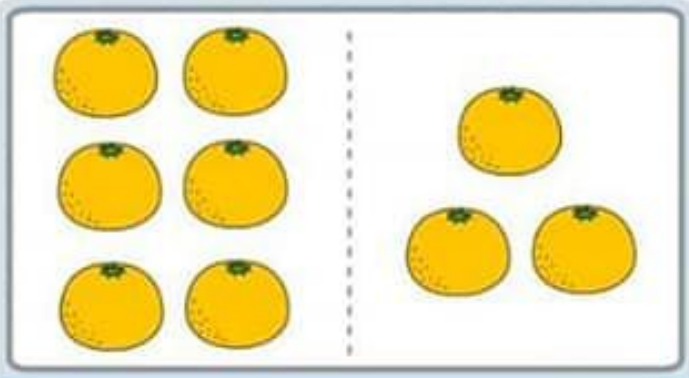

6 + 3 = ☐

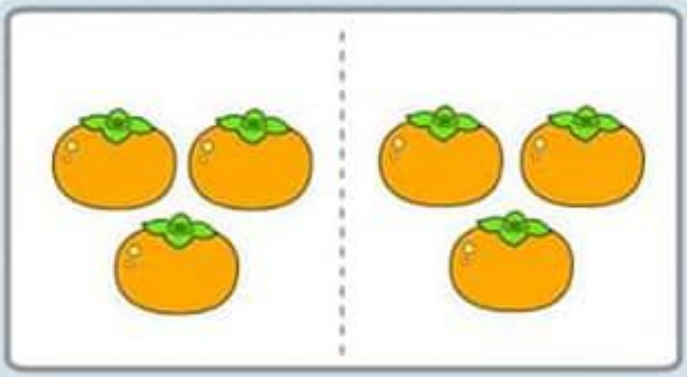

3 + 3 = ☐

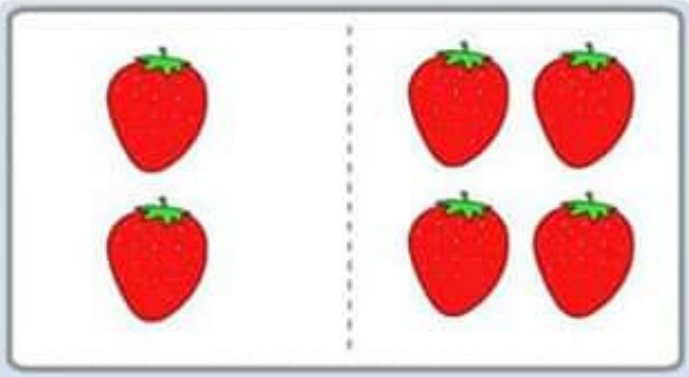

2 + 4 = ☐

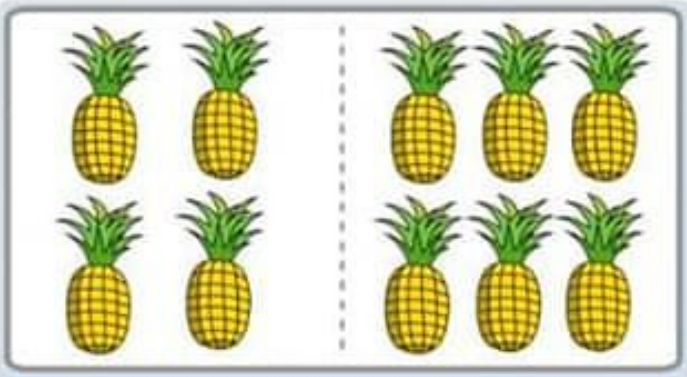

4 + 6 = ☐

تمارين في الرياضيات للسنة الاولى ابتدائي

الاعداد والحساب

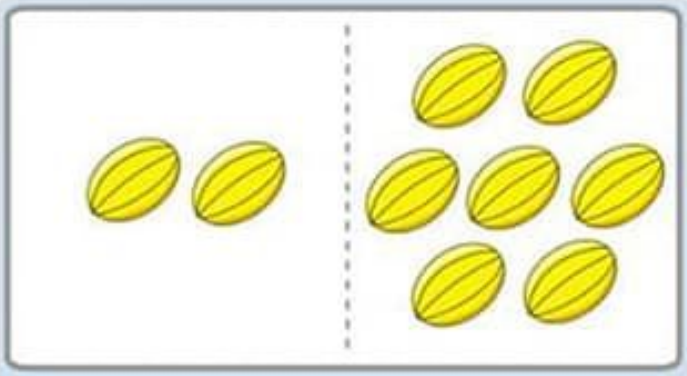

2 + 7 = ☐

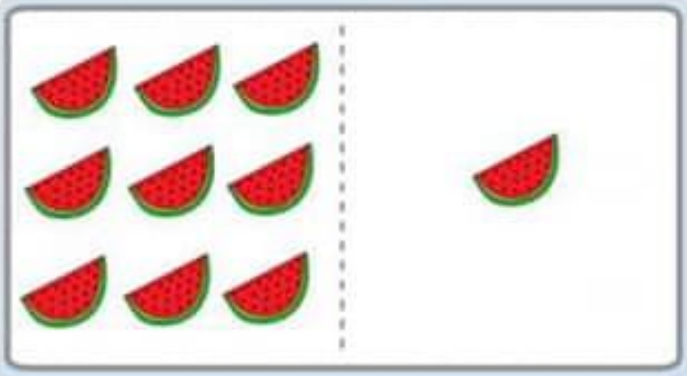

9 + 1 = ☐

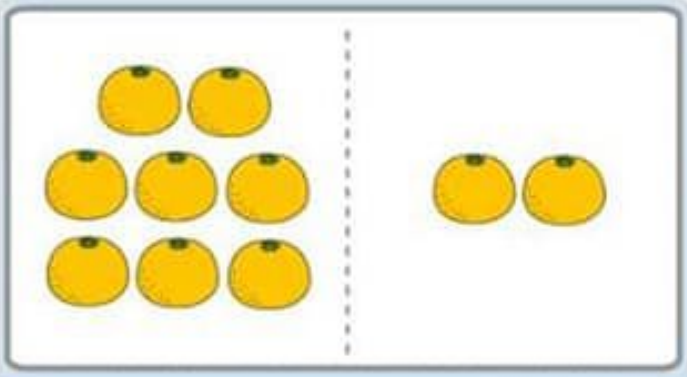

8 + 2 = ☐

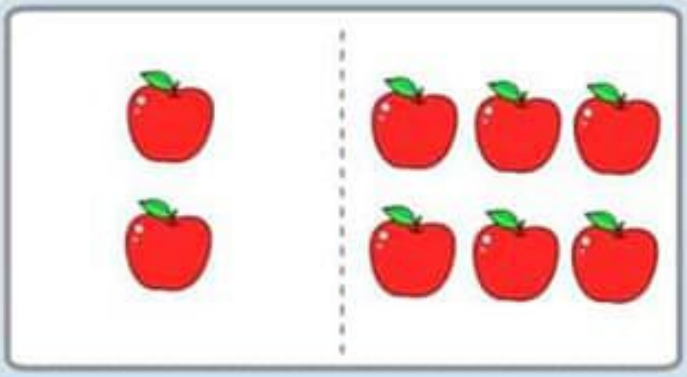

2 + 6 = ☐

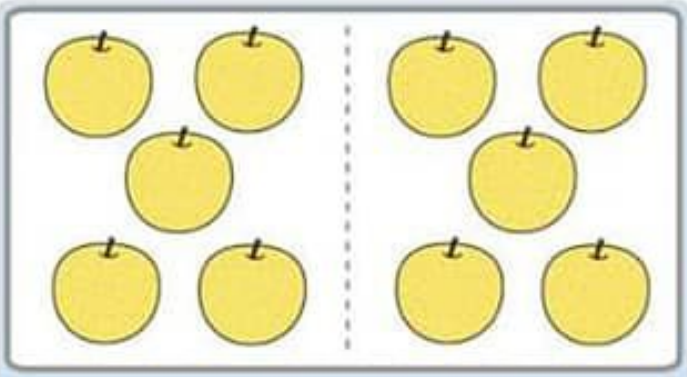

5 + 5 = ☐

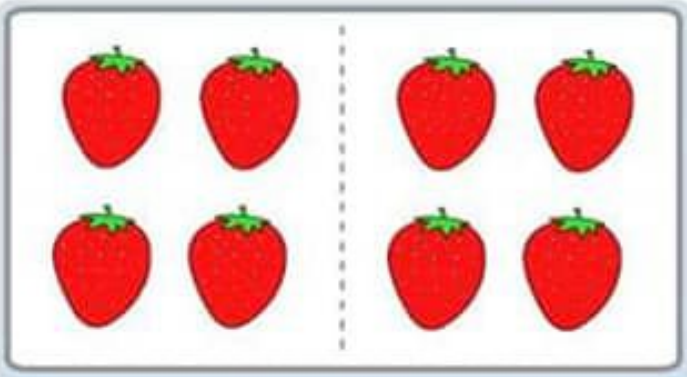

4 + 4 = ☐

تمارين في الرياضيات للسنة الاولى ابتدائي

الاعداد والحساب

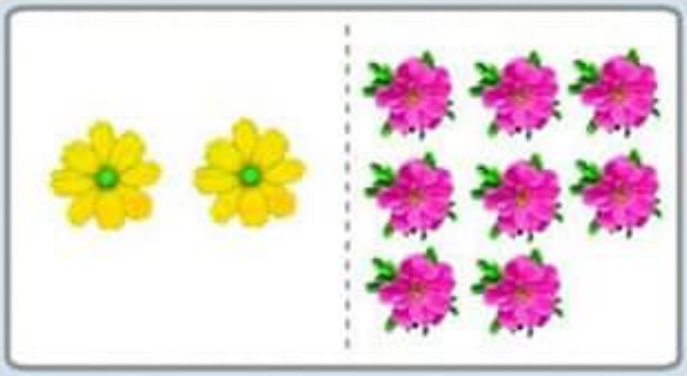

2 + 8 = ☐

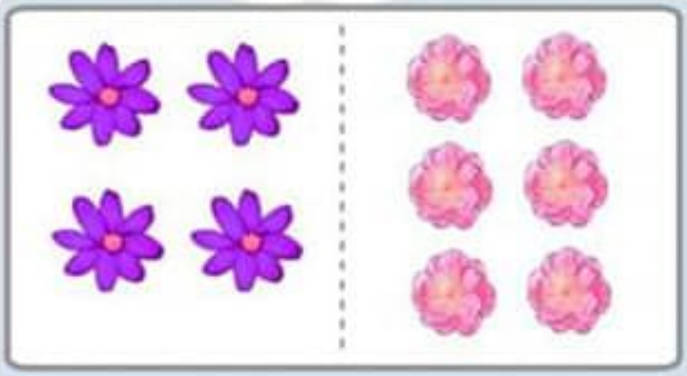

4 + 6 = ☐

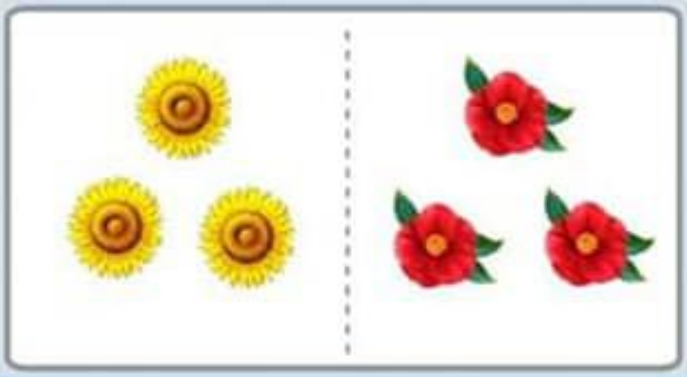

3 + 3 = ☐

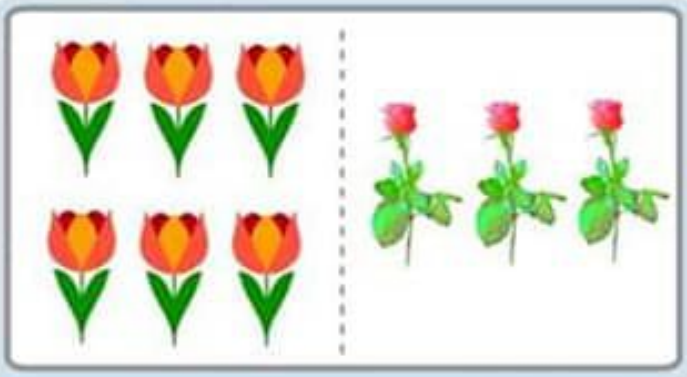

6 + 3 = ☐

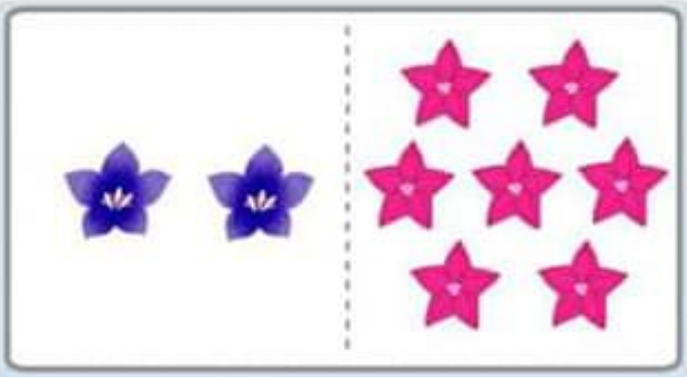

2 + 7 = ☐

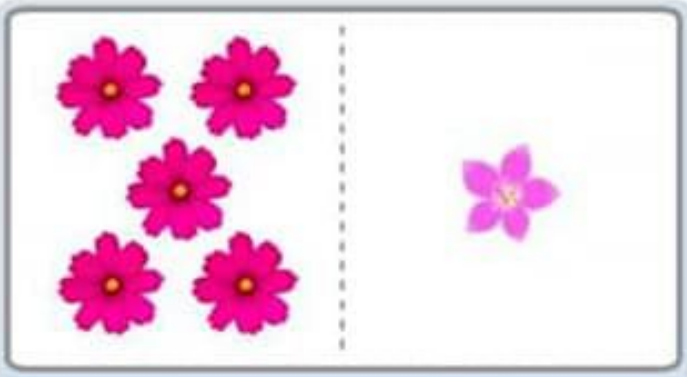

5 + 1 = ☐

تمارين في الرياضيات للسنة الاولى ابتدائي

الاعداد والحساب

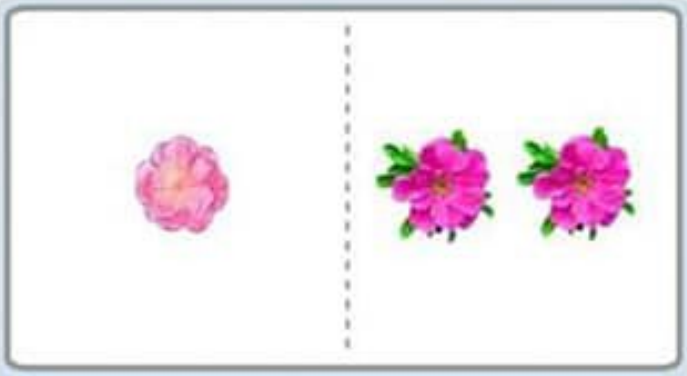

1 + 2 = ☐

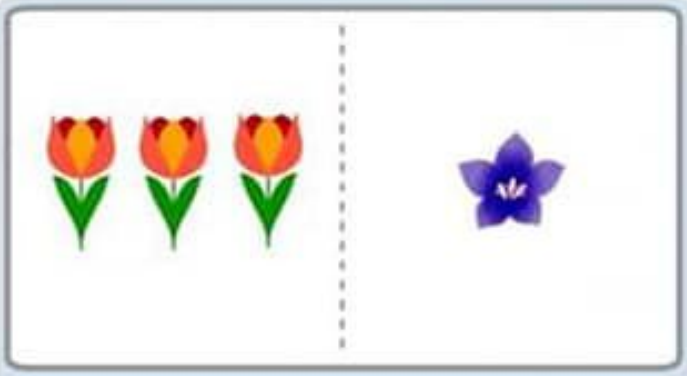

3 + 1 = ☐

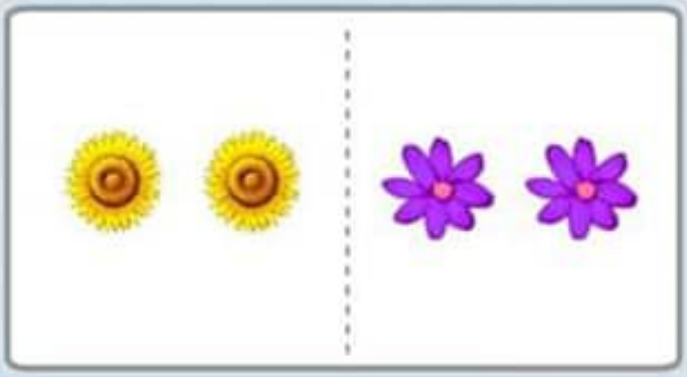

2 + 2 = ☐

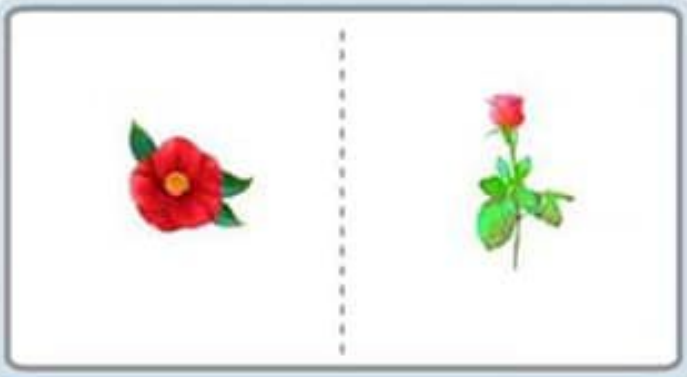

1 + 1 = ☐

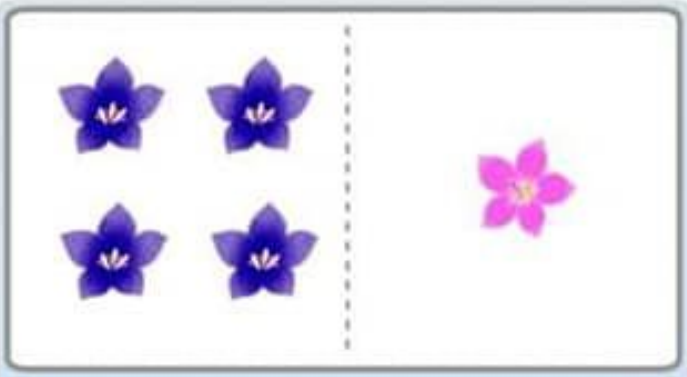

4 + 1 = ☐

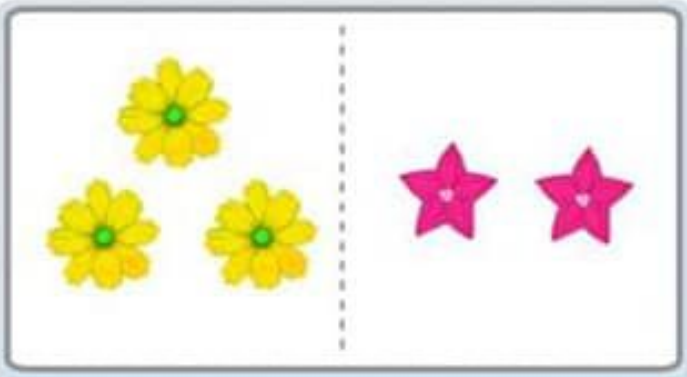

3 + 2 = ☐